وزارة التربية
الإدارة العامة لمنطقة الأحمدي التعليمية
مدرسة هدية الابتدائية بنين

هدية
نحو الإبداع و التميز

WWW.KweduFiles.Com

الوحدة (٦)

للصف الأول

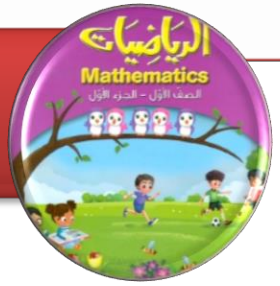

إعداد
- المعلمة : حميدة الشمري

إشراف
- رئيسة القسم : شيمة المطيري

الجمع بالعدد ٦

www.KweduFiles.com

بند (٦-١)

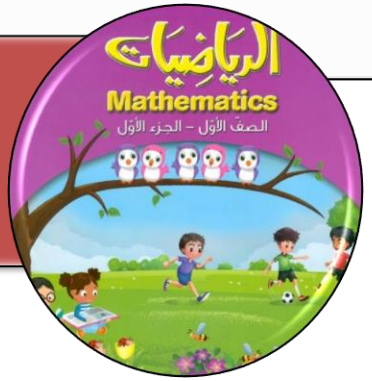

في 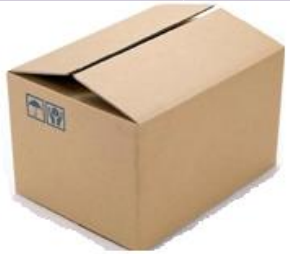 ٦ 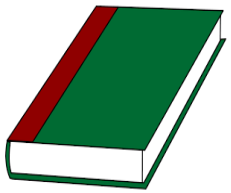

وأضفنا ٦ 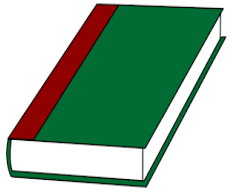 أخرى

WWW.KweduFiles.Com

كم 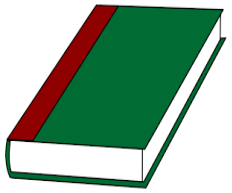 في 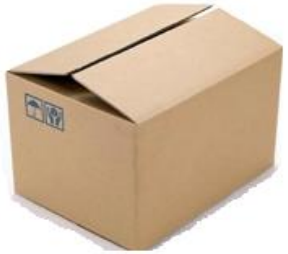 ؟

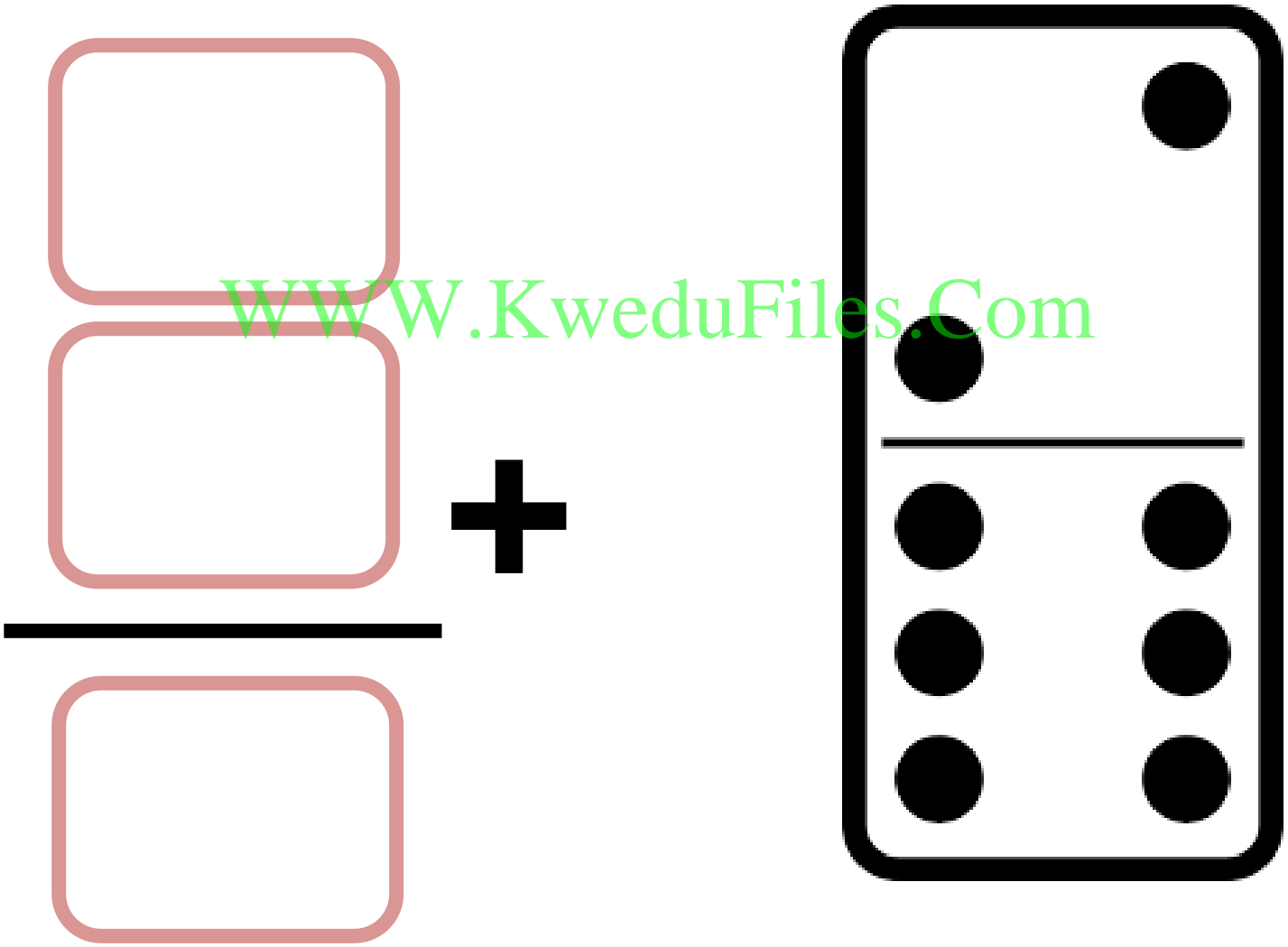

ـــ + ـــ = ـــ

حل

WWW.KweduFiles.Com

استكمل رسم العناصر

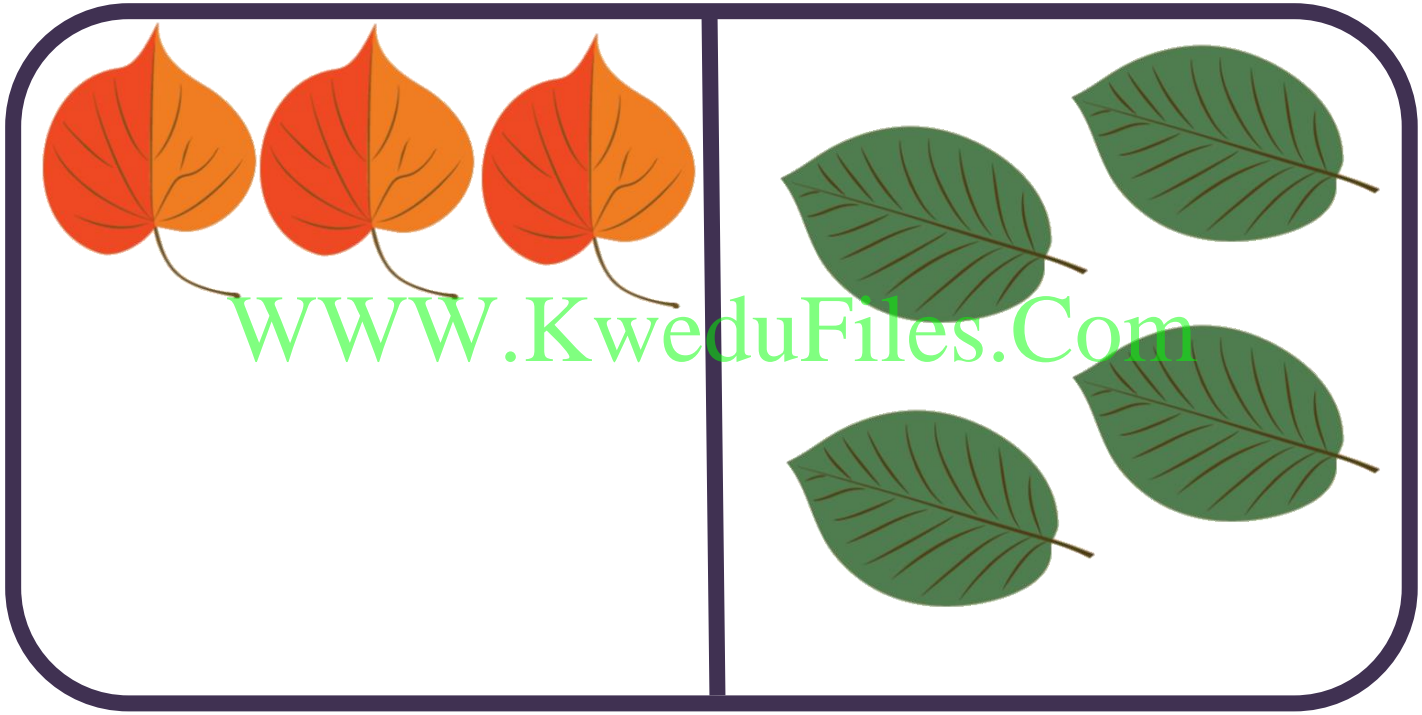

WWW.KweduFiles.Com

٤ + ٦ = ١٠

استكمل رسم العناصر

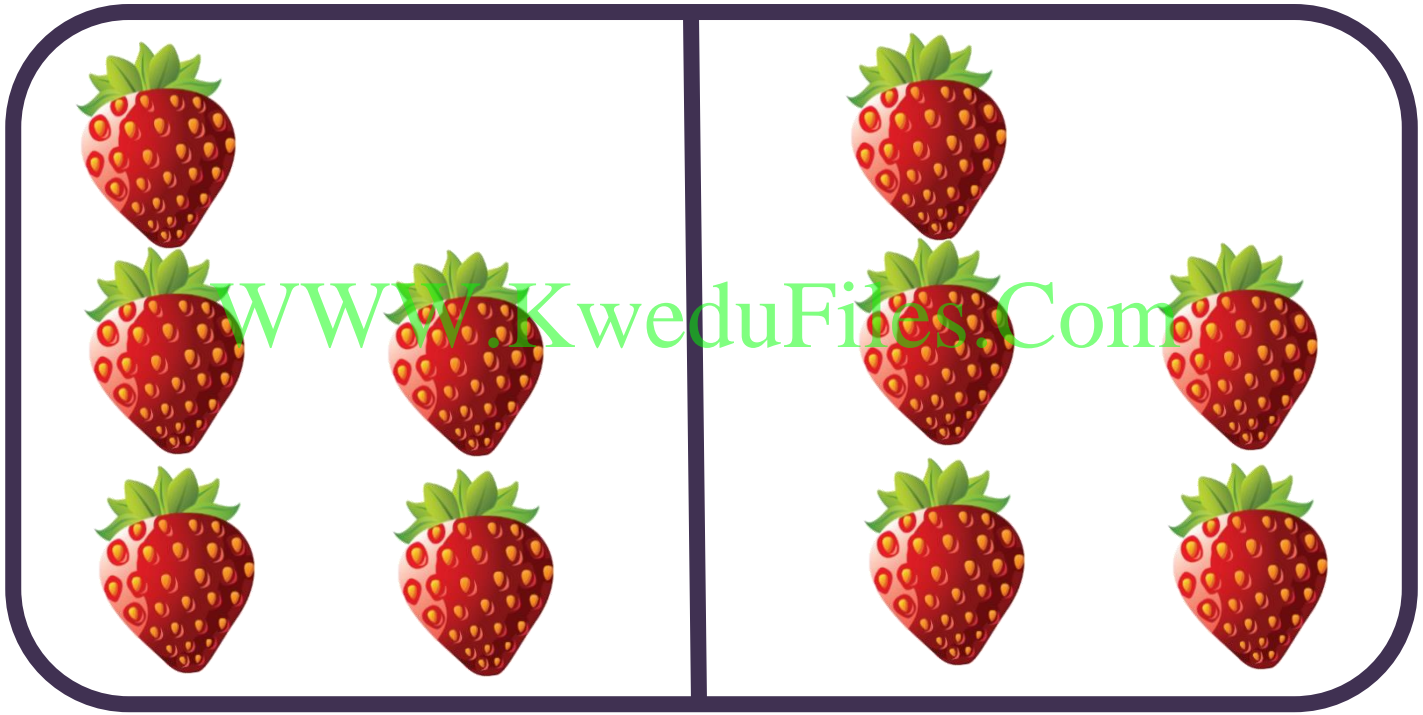

WWW.KweduFiles.Com

٥ + ٦ = ١١

أكمل

٣

٩

WWW.KweduFiles.Com

أكمل

٦

WWW.KweduFiles.Com

٨

أكمل

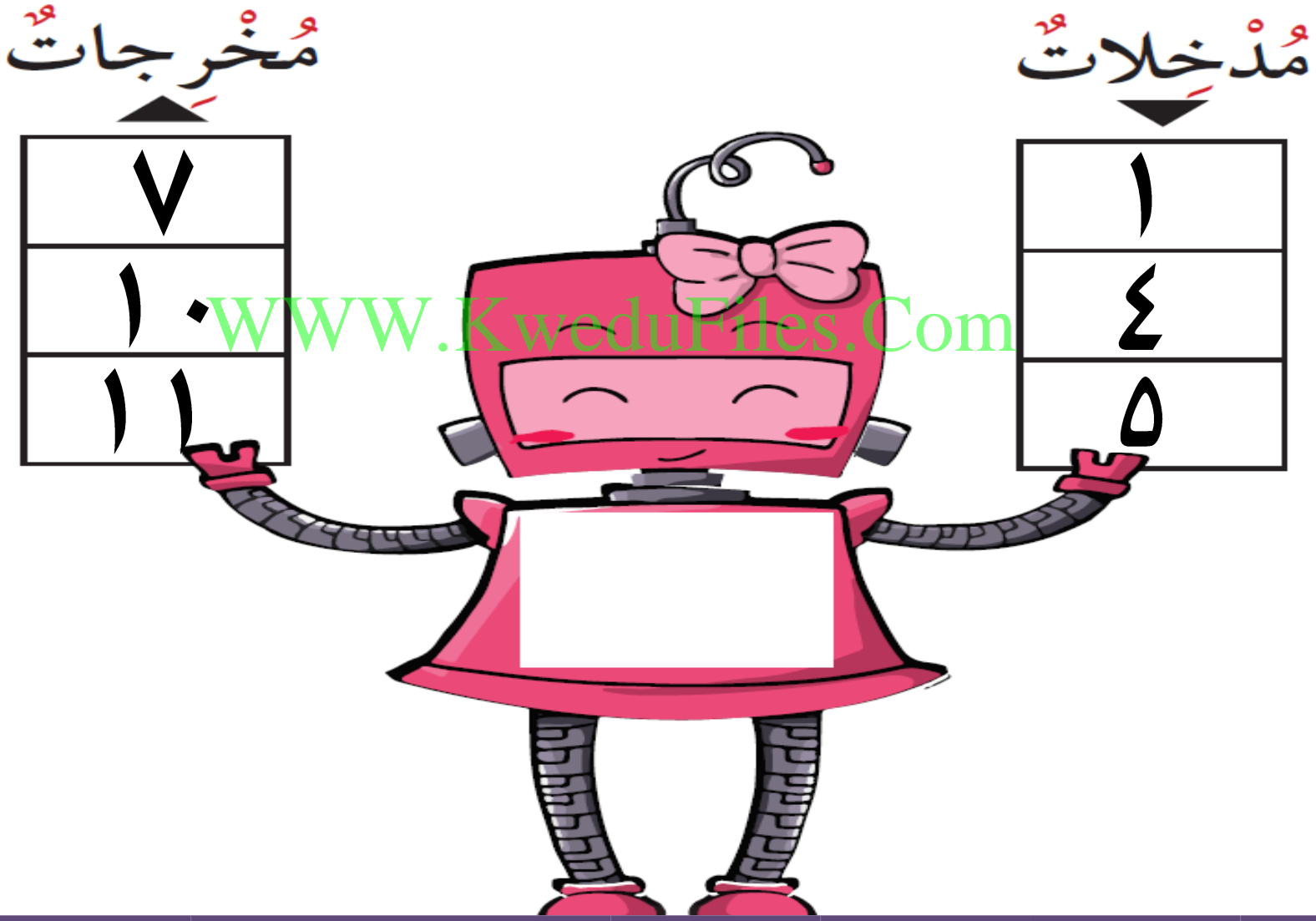

WWW.KweduFiles.Com

أكمل

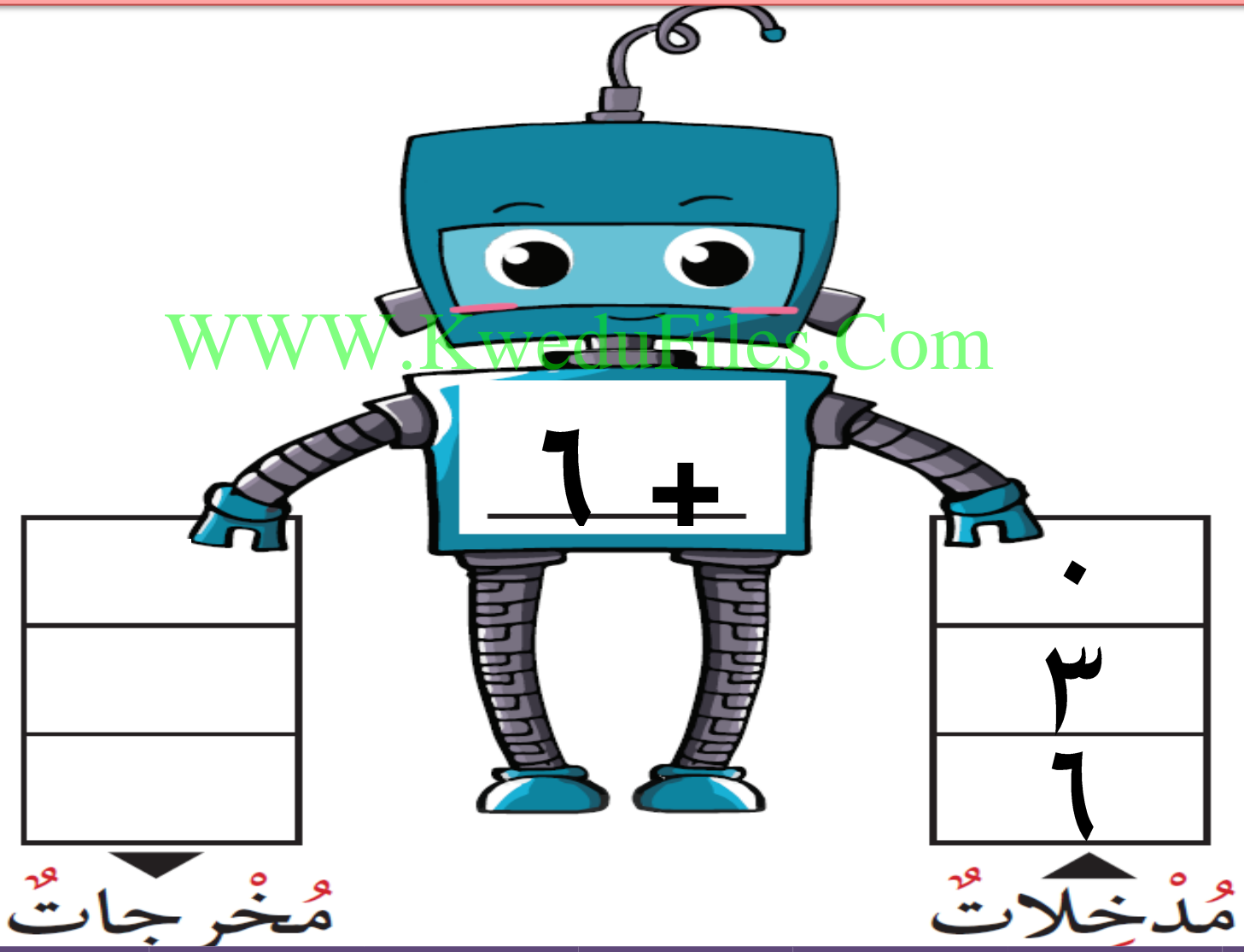

WWW.KweduFiles.Com

اجمع بإمكانك استخدام العناصر

٣
٦
+

٦
٣
+

WWW.KweduFiles.Com

اجمع بإمكانك استخدام العناصر

١
٦ +
_____
□

٥
٦ +
_____
□

WWW.KweduFiles.Com

مطرح العدد ٦

www.KweduFiles.com

بند (٦-٢)

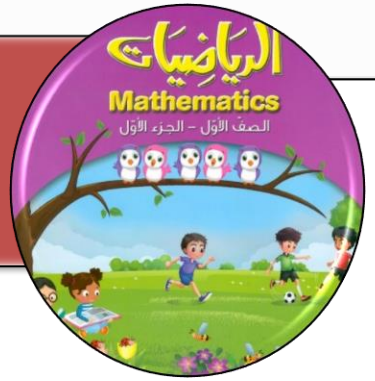

اشطب ثم اطرح

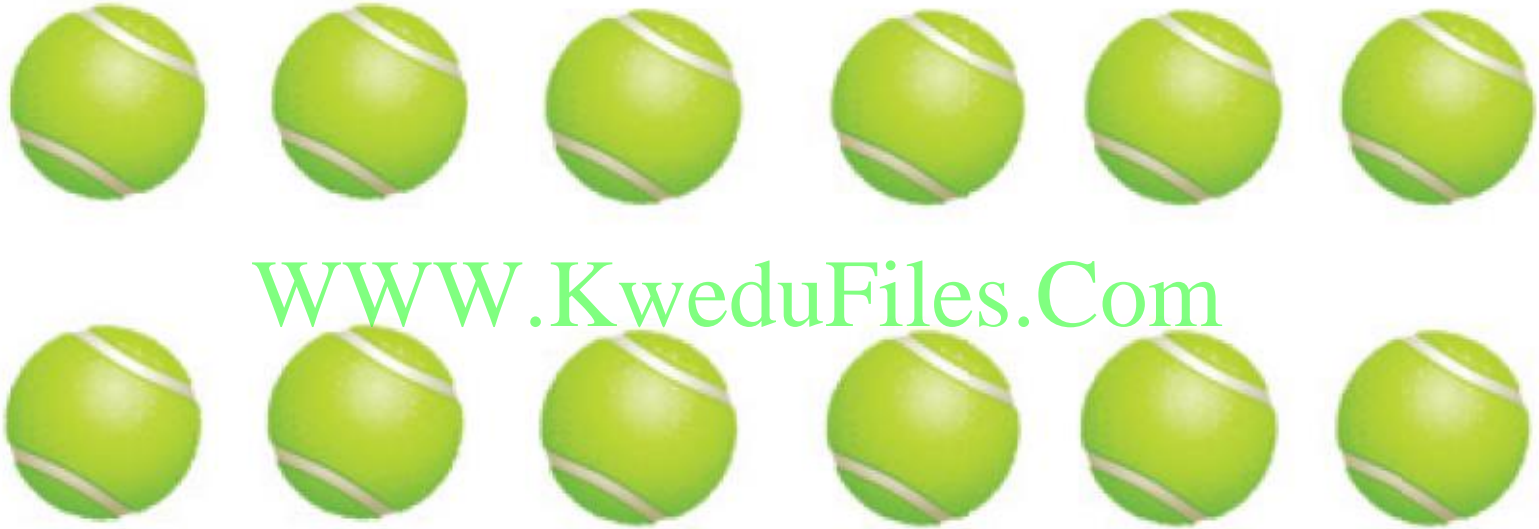

WWW.KweduFiles.Com

١٢ - ٦ = ____

اشطب ثم اطرح

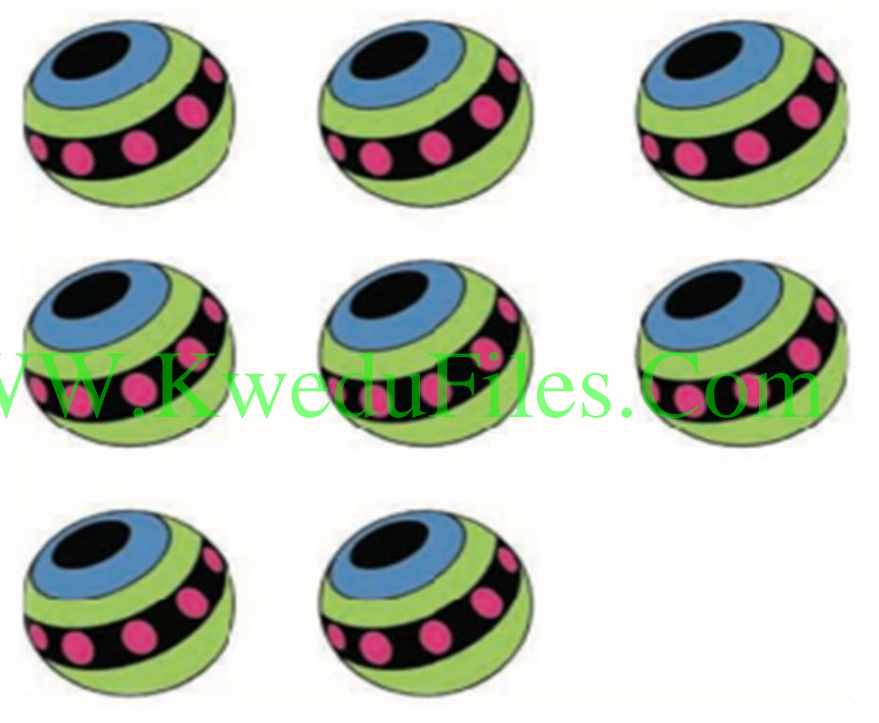

WWW.KweduFiles.Com

٨ - ٦ = ____

بإمكانك الربط بين الجمع و الطرح

أكمل

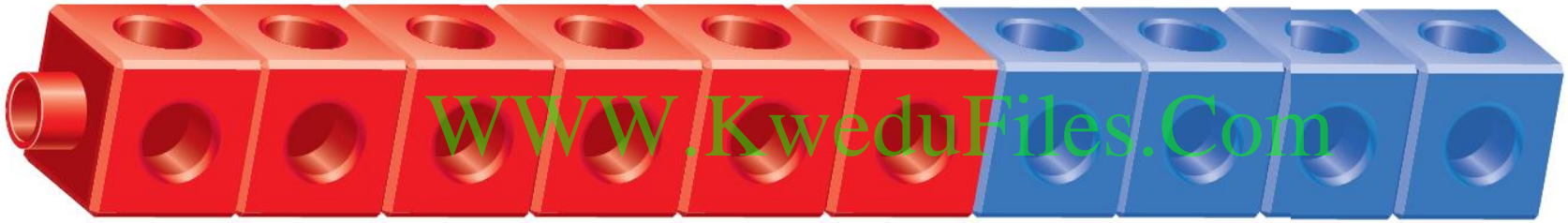

WWW.KweduFiles.Com

____ = ____ + ____

____ = ____ - ____

أكمل

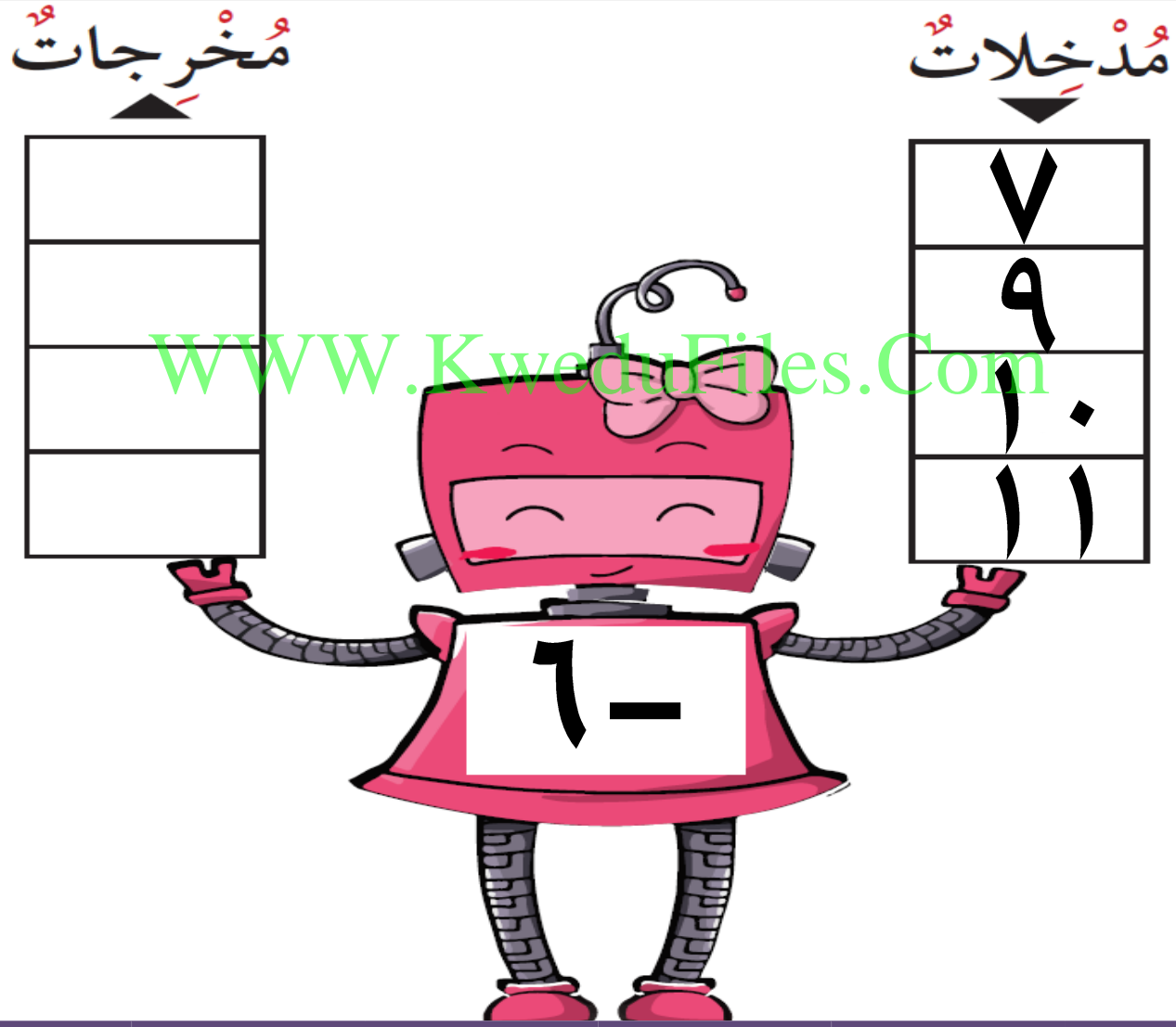

WWW.KweduFiles.Com

اطرح

٧
− ٦
_____

١١
− ٦
_____

WWW.KweduFiles.Com

اطرح

٩ - ٦ = ___

WWW.KweduFiles.Com

١٠ - ٦ = ___

• الجمع بالعدد ٧

WWW.KweduFiles.Com

بند (٦-٣)

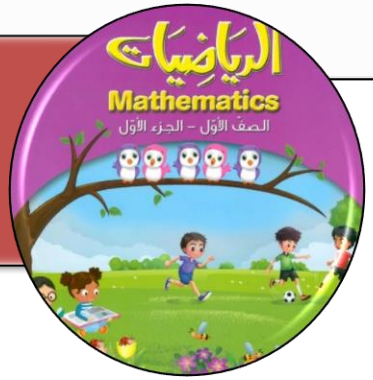

استكمل رسم العناصر

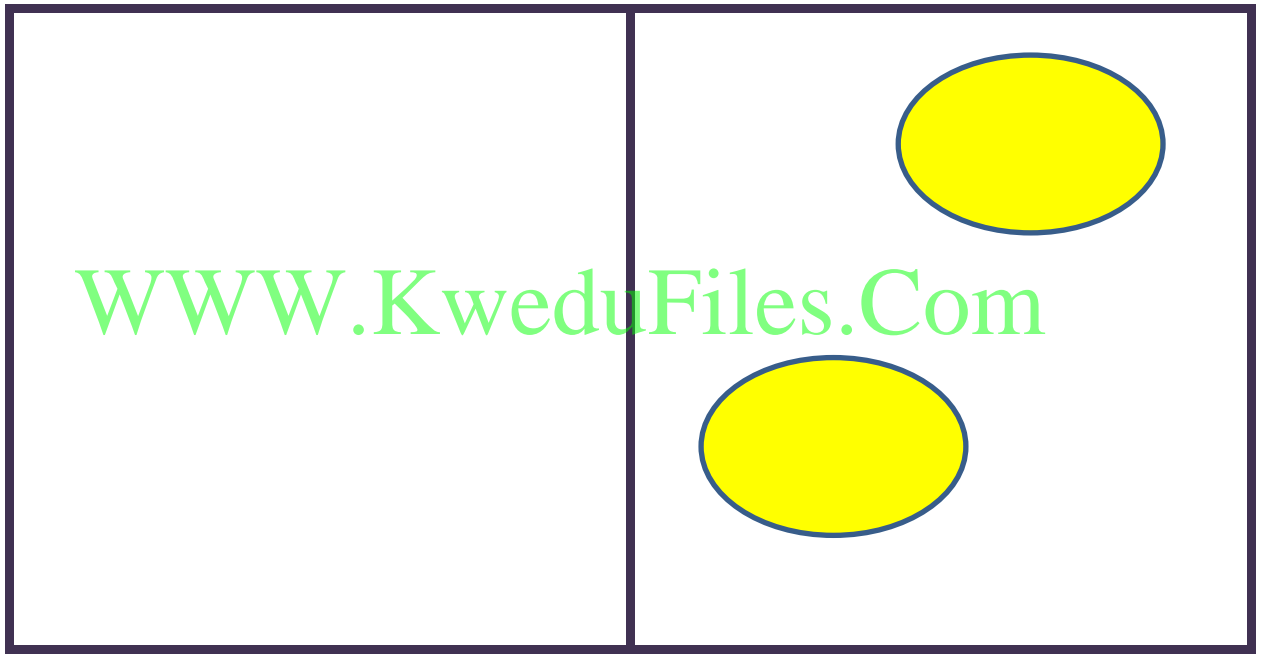

٢ + ٧ = ٩

استكمل رسم العناصر

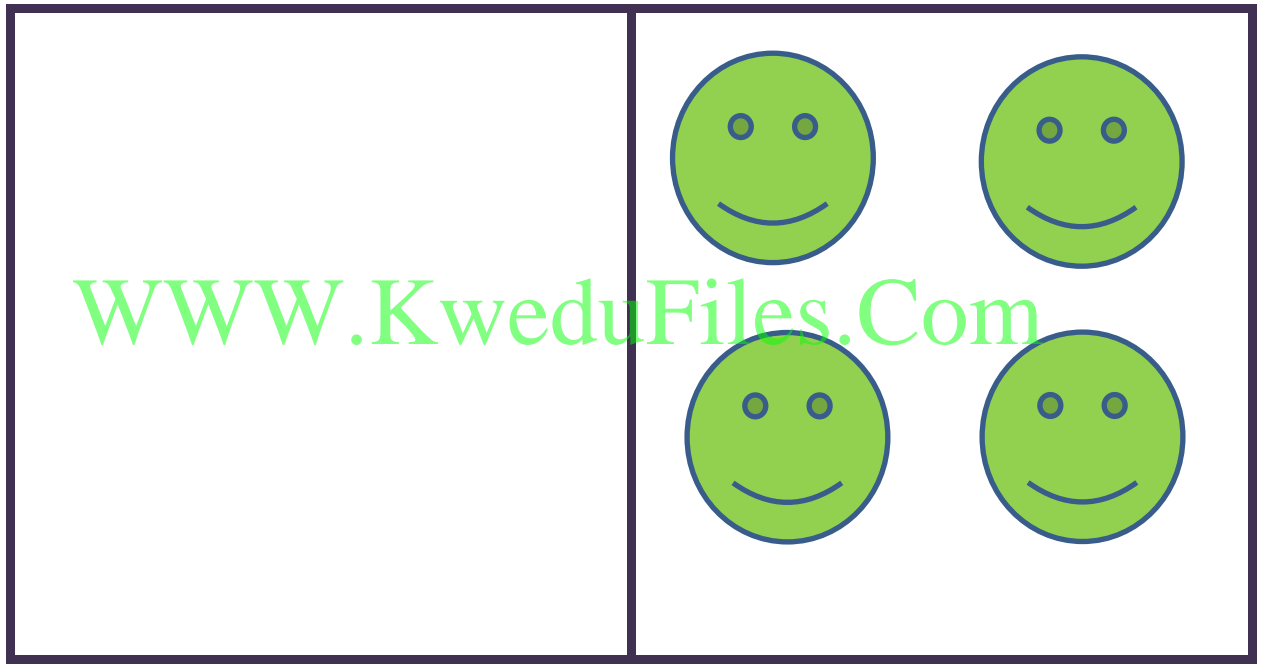

WWW.KweduFiles.Com

٤ + ٧ = ١١

أكمل

٣

١٠

WWW.KweduFiles.Com

أكمل

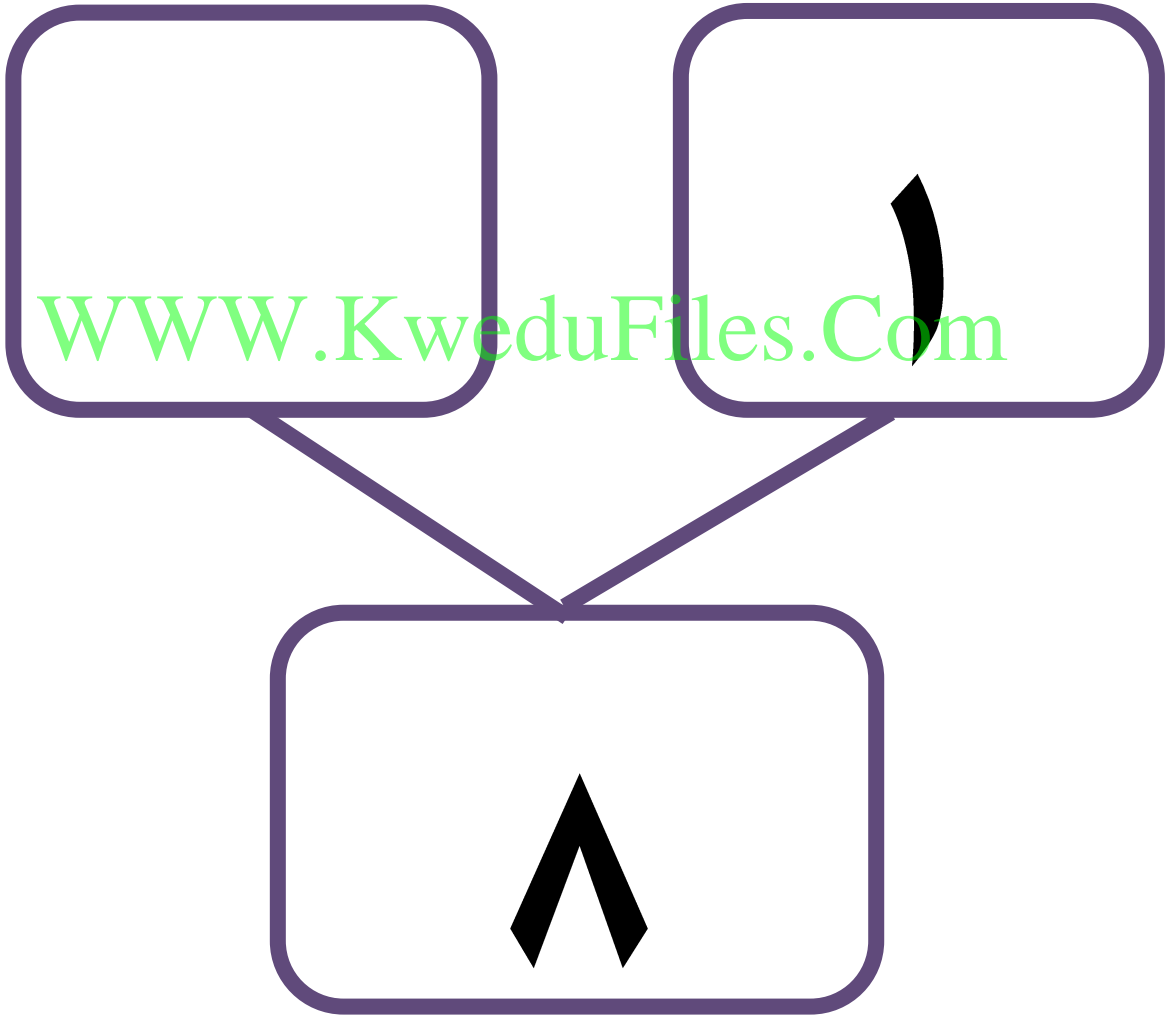

WWW.KweduFiles.Com

أكمل

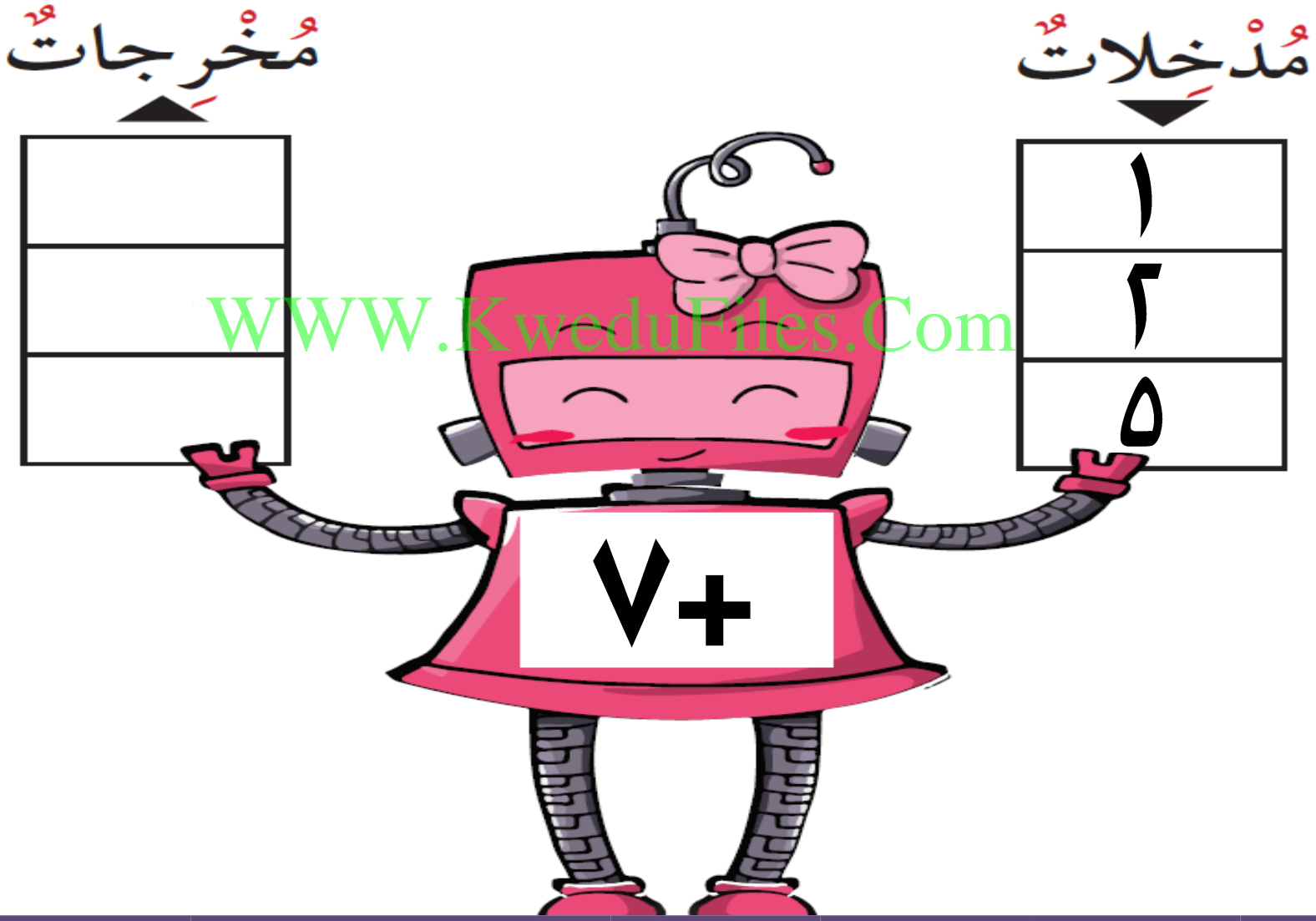

WWW.KweduFiles.Com

• طرح العدد ٧

www.KweduFiles.Com

بند (٦-٤)

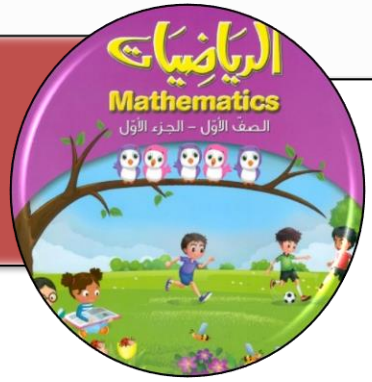

اشطب ثم اطرح

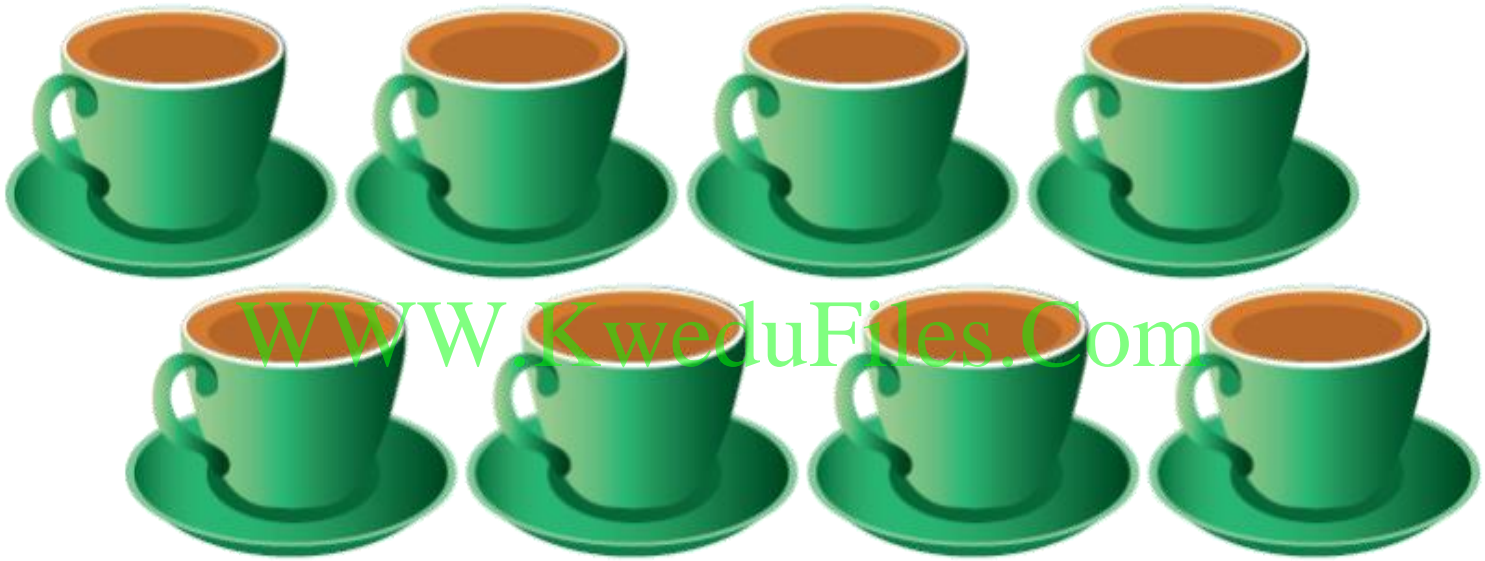

WWW.KweduFiles.Com

٨ - ٧ = ـــــــــ

اشطب ثم اطرح

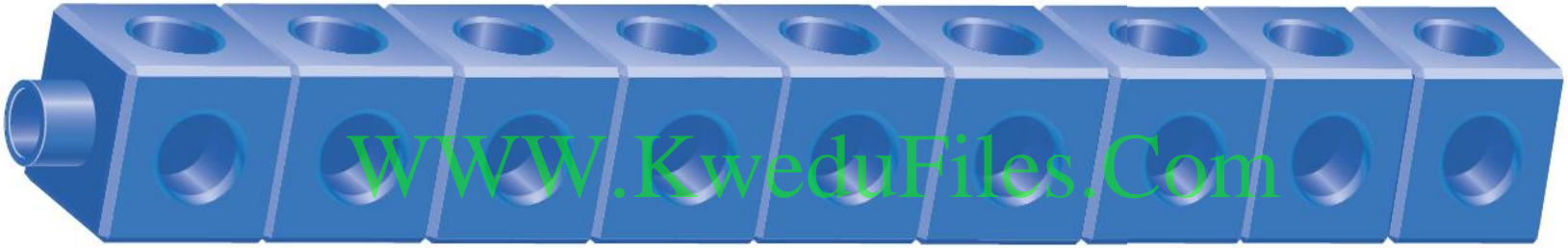

WWW.KweduFiles.Com

٩ – ٧ = ــــــــ

بإمكانك الربط بين الجمع و الطرح

أكمل

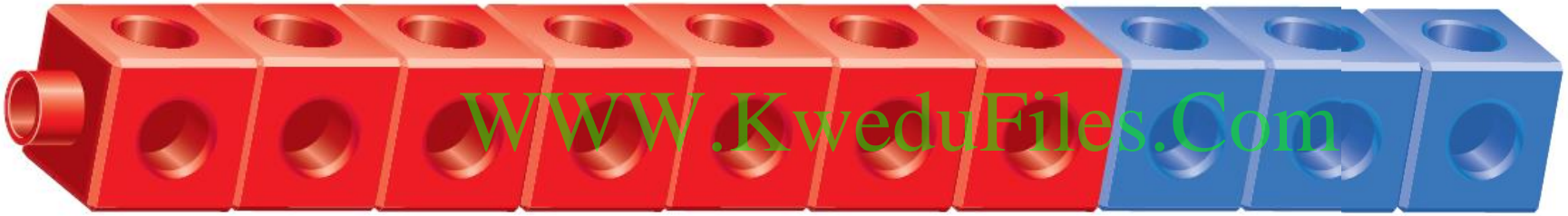

WWW.KweduFiles.Com

____ + ____ = ____

١٠ - ____ = ____

اطرح

٧
− ٧
_____
□

١٢
− ٧
_____
□

WWW.KweduFiles.Com

• الجمع بالعدد ٨

www.KweduFiles.Com

بند (٦-٥)

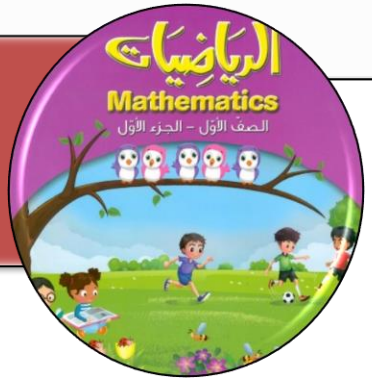

استكمل رسم العناصر

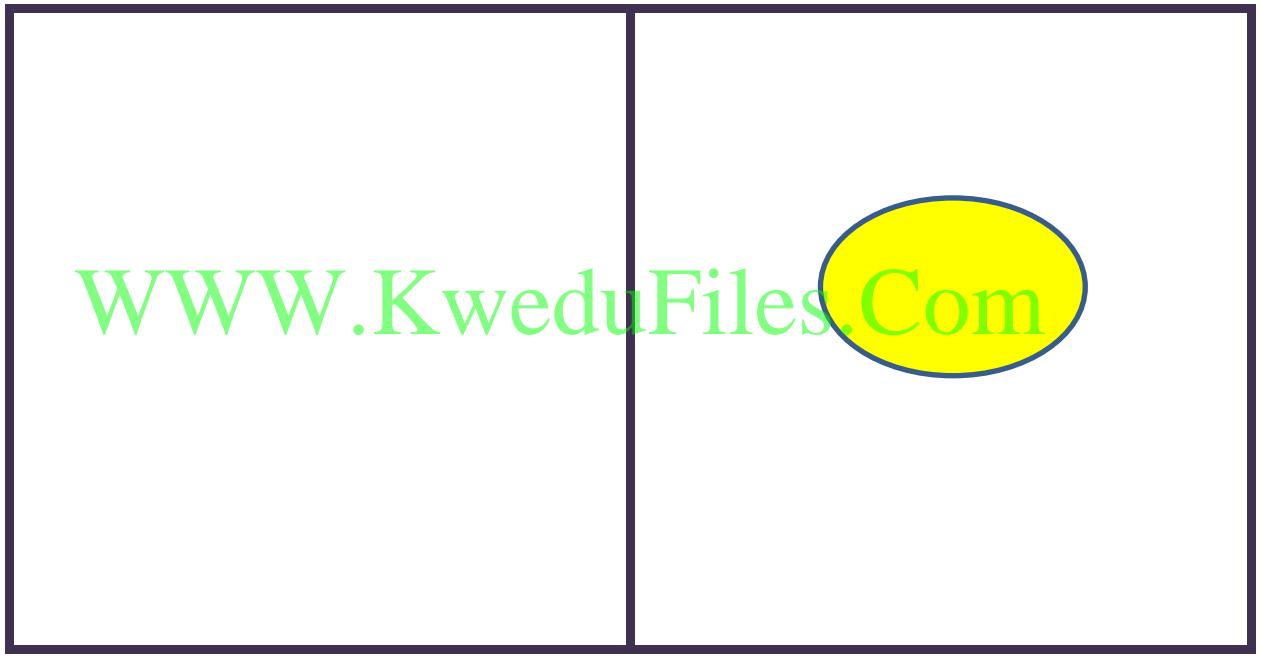

WWW.KweduFiles.Com

١ + ٨ = ٩

استكمل رسم العناصر

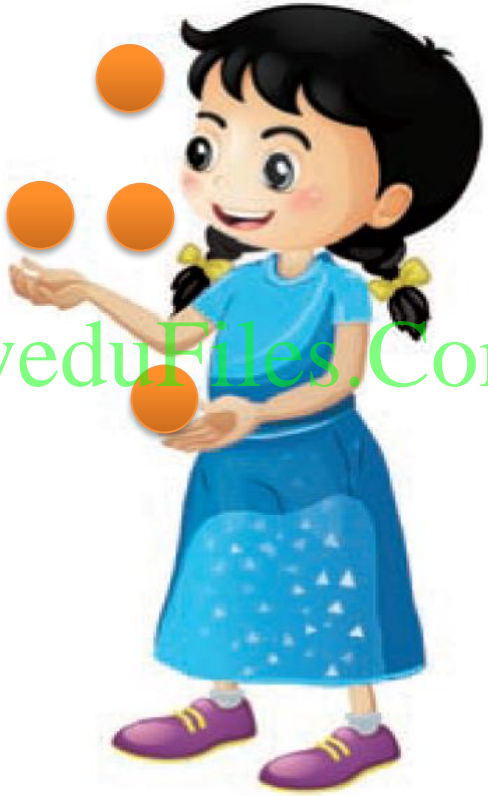

WWW.KweduFiles.Com

٤ + ٨ = ١٢

أكمل

٢

١٠

WWW.KweduFiles.Com

أكمل

٣

WWW.KweduFiles.Com

١١

اجمع

١
٨ +

٤
٨ +

WWW.KweduFiles.Com

طرح العدد ٨

WWW.KuwaitFiles.Com

بند (٦-٦)

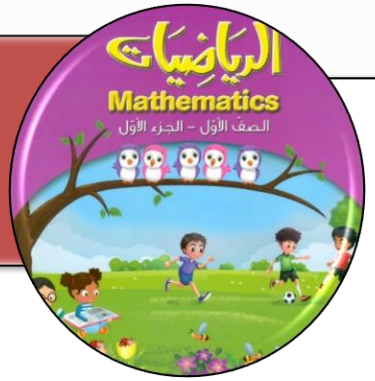

اشطب ثم اطرح

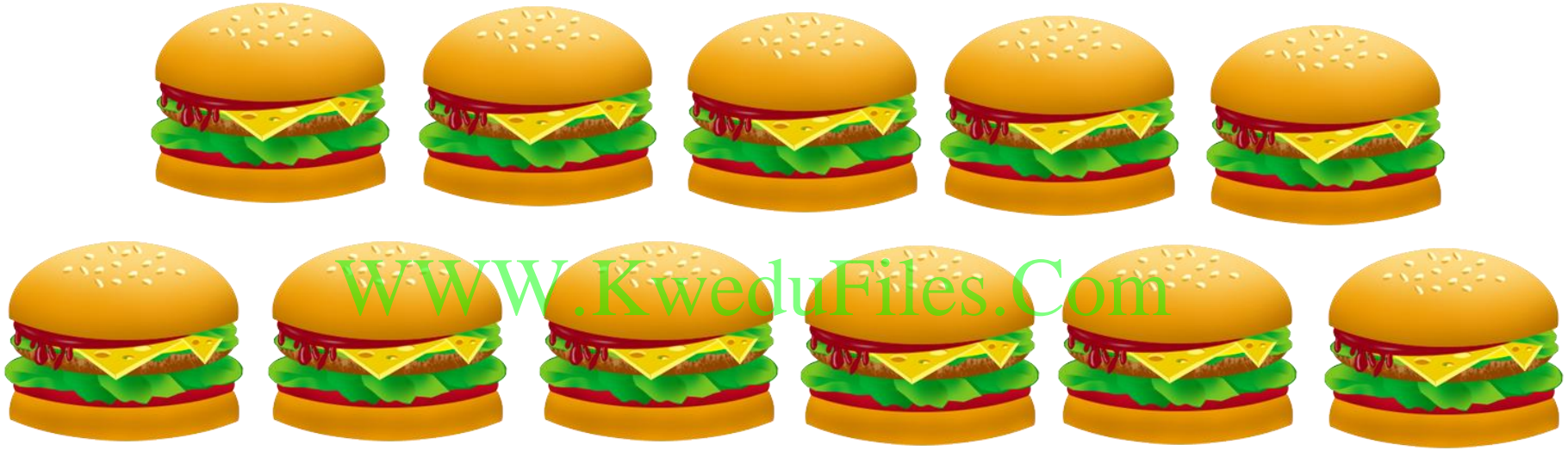

WWW.KweduFiles.Com

١١ - ٨ = ____

اشطب ثم اطرح

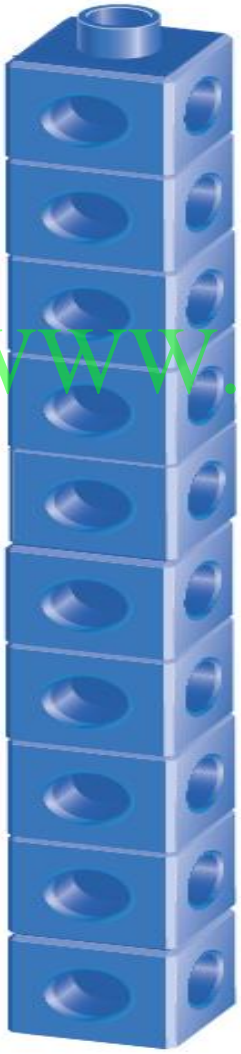

١٠

− ٨

WWW.KweduFiles.Com

بإمكانك الربط بين الجمع و الطرح

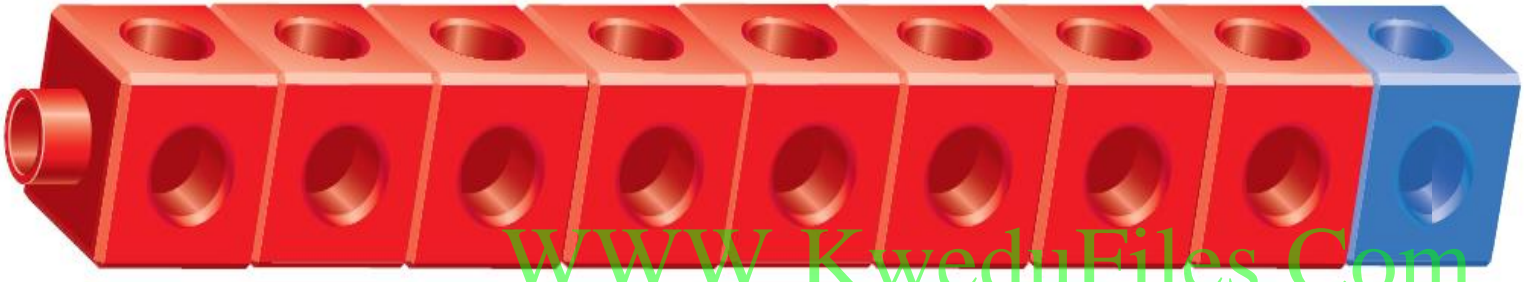

أكمل

WWW.KweduFiles.Com

____ + ____ = ____

٩ - ____ = ____

أكمل

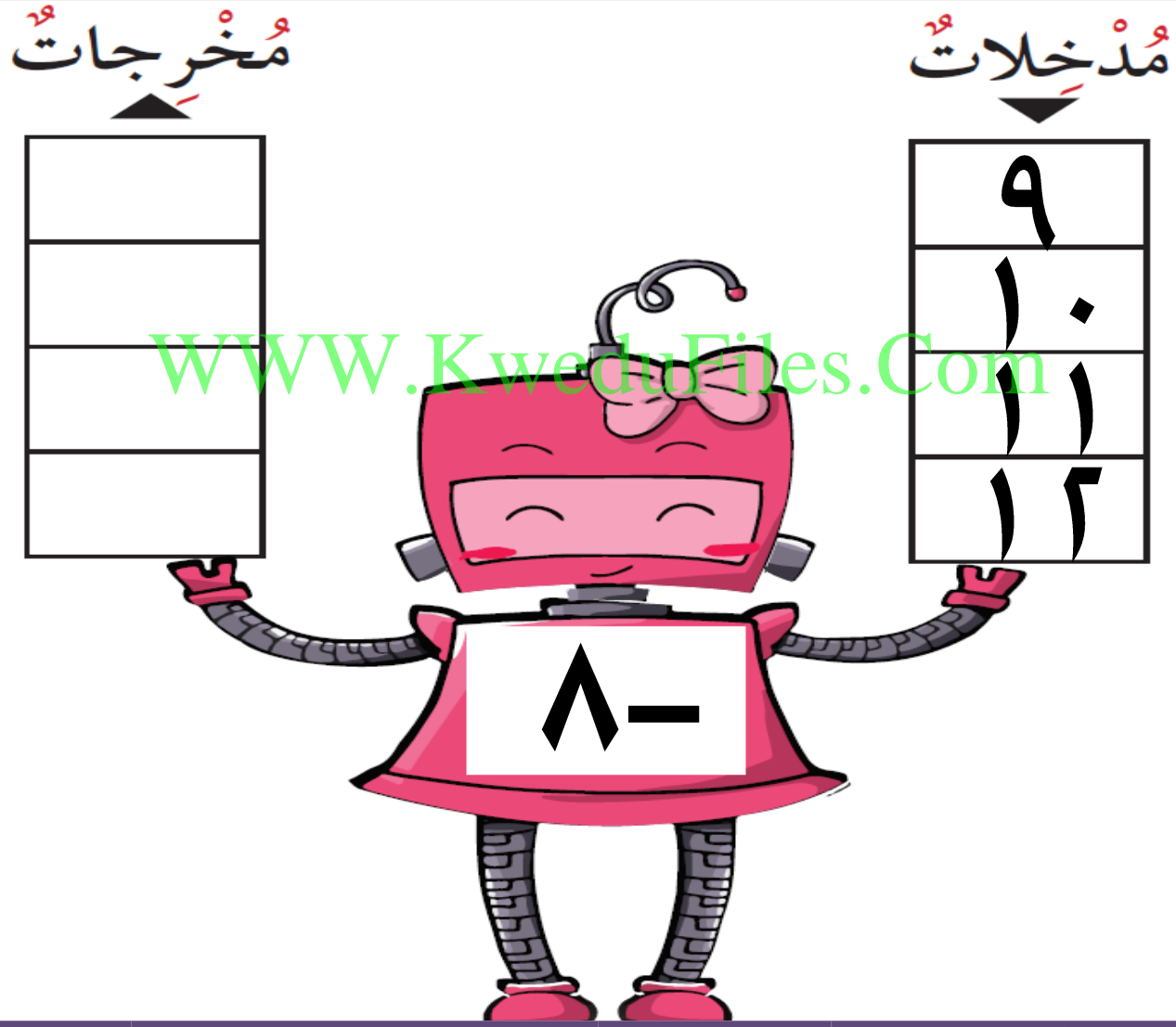

WWW.KweduFiles.Com

• الجمع بالعدد ٩

www.KweduFiles.Com

بند (٦-٧)

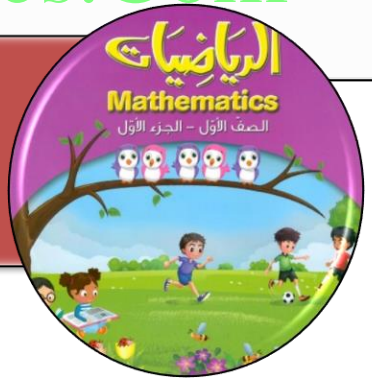

استكمل رسم العناصر

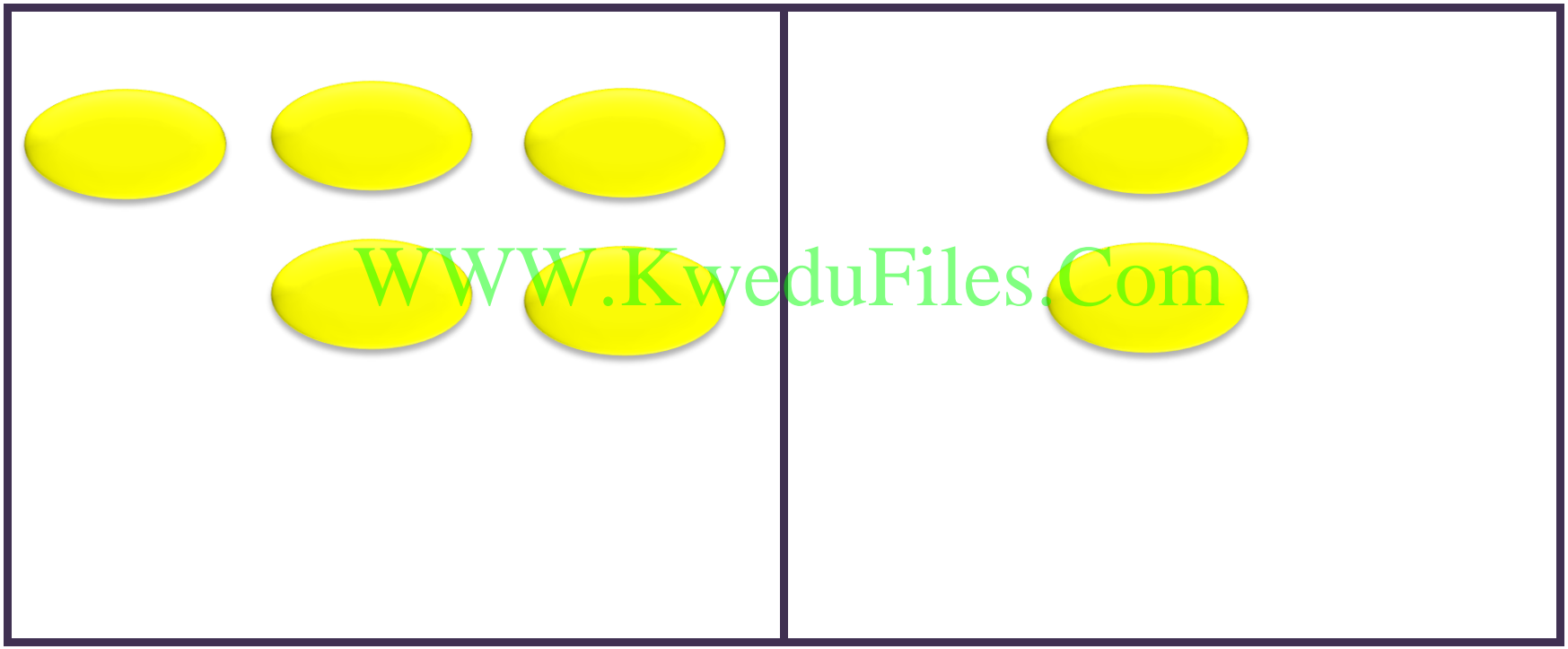

WWW.KweduFiles.Com

٢ + ٩ = ١١

استكمل رسم العناصر

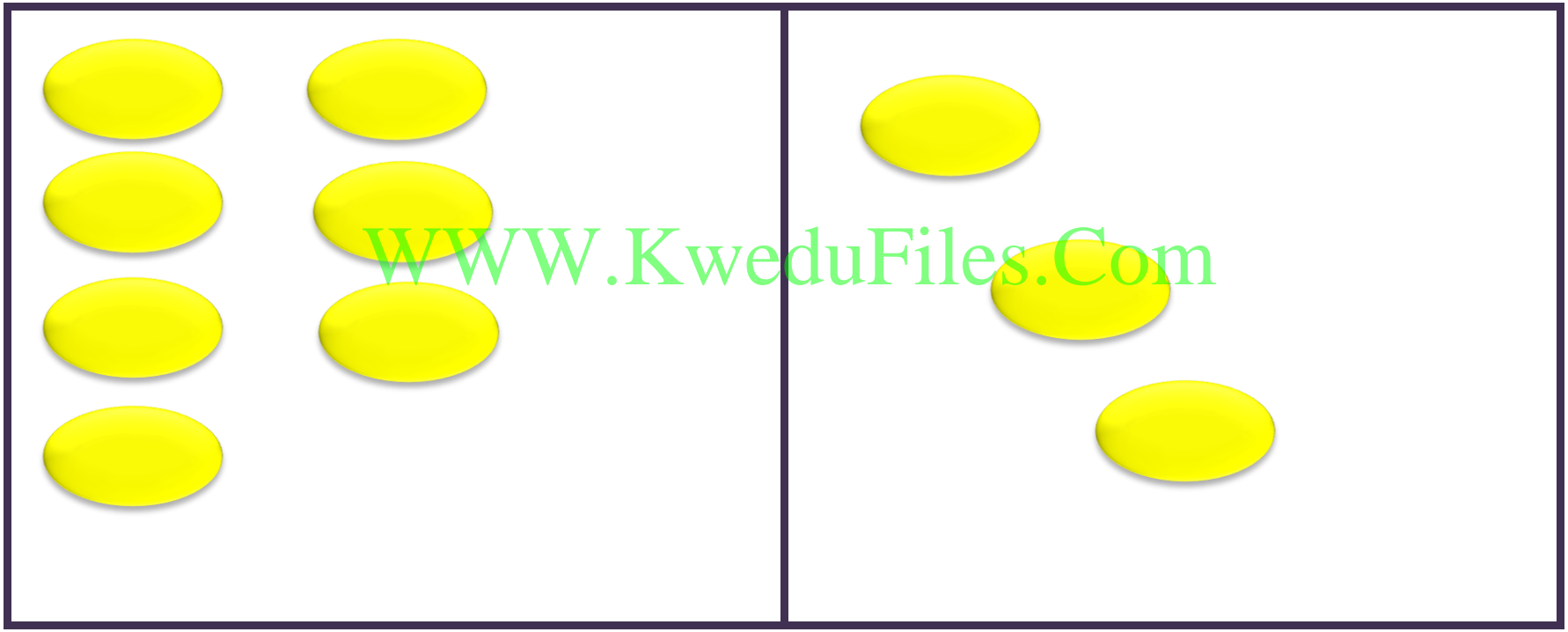

WWW.KweduFiles.Com

٣ + ٩ = ١٢

أكمل

١

١٠

WWW.KweduFiles.Com

أكمل

٣

WWW.KweduFiles.Com

١٢

أكمل

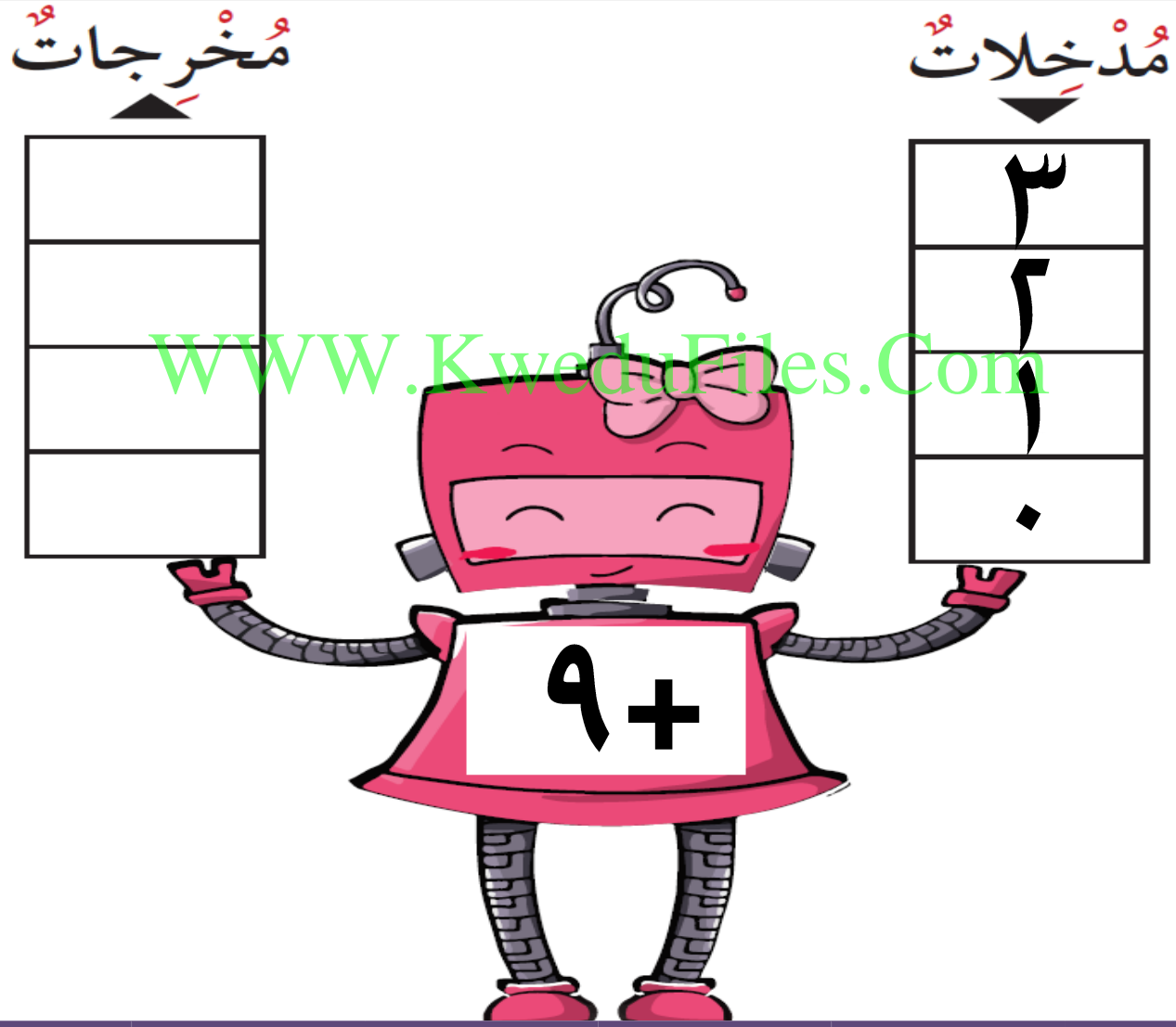

WWW.KweduFiles.Com

• طرح العدد ٩

WWW.KweduFiles.Com

بند (٦–٨)

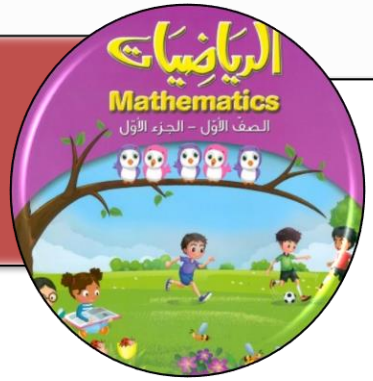

اشطب ثم اطرح

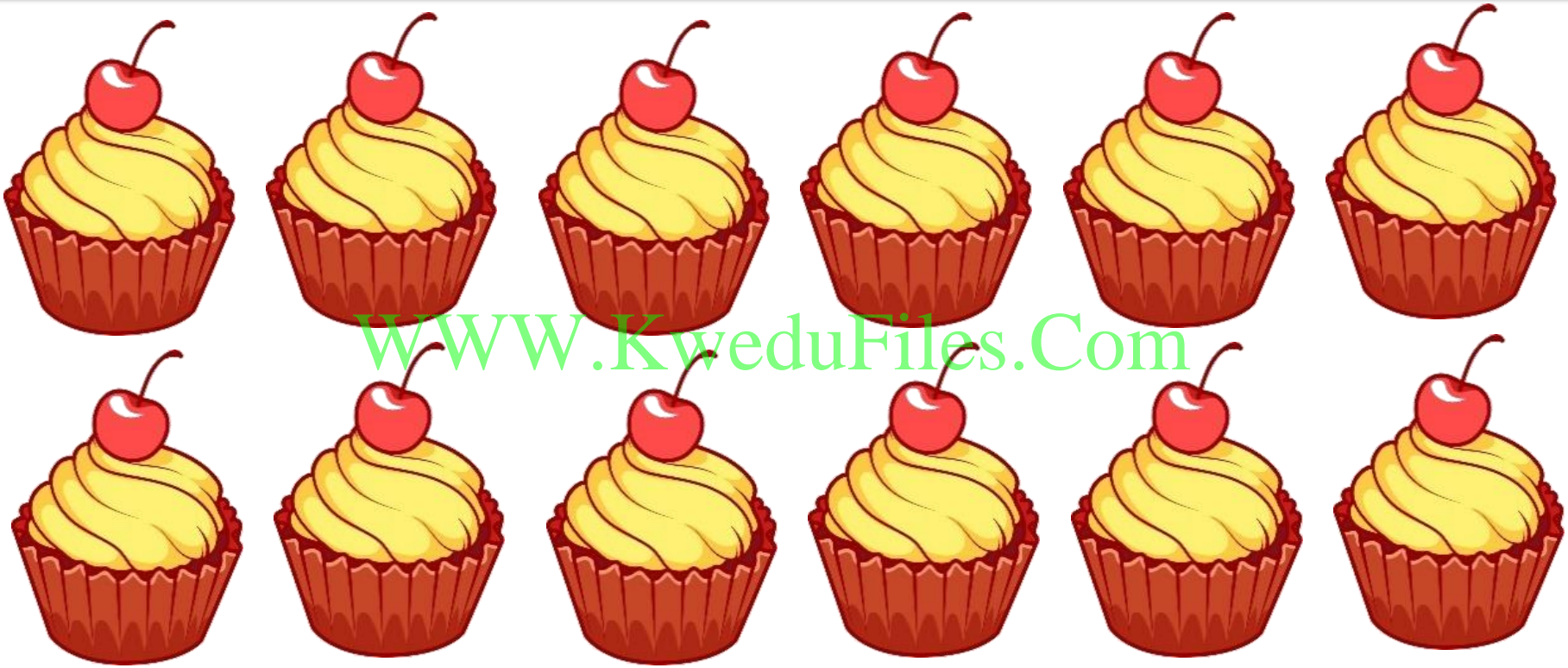

WWW.KweduFiles.Com

١٢ – ٩ = ____

اشطب ثم اطرح

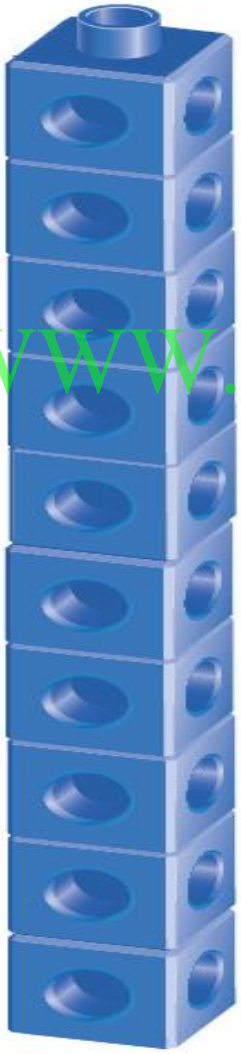

١٠

− ٩

WWW.KweduFiles.Com

بإمكانك الربط بين الجمع و الطرح

أكمل

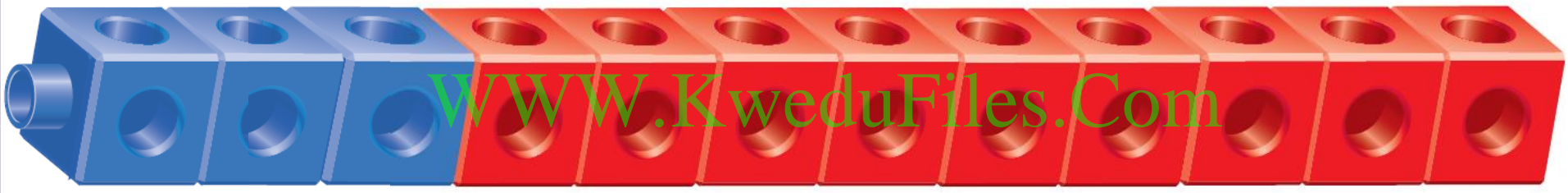

WWW.KweduFiles.Com

____ + ____ = ____

١٢ - ____ = ____

اطرح

١٠
− ٩

١١
− ٩

WWW.KweduFiles.Com

اطرح

٩ – ٩ = ____

WWW.KweduFiles.Com

١٢ – ٩ = ____

• الجمع والطرح بالعدد صفر

WWW.KweduFiles.Com

بند (٦-٩)

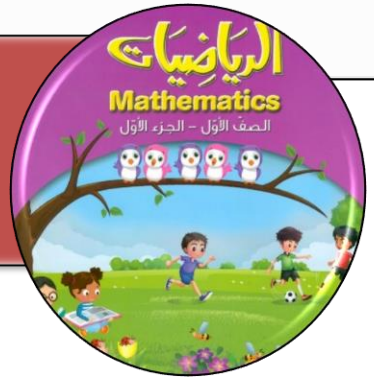

في العش 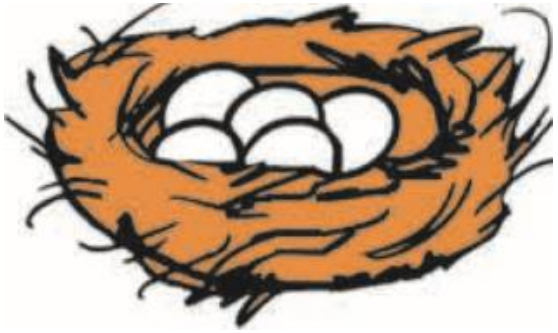

وفي العش الآخر 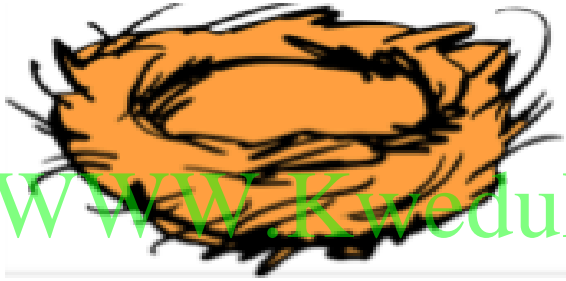

WWW.KweduFiles.Com

كم عدد البيض في العشين ؟

__ + __ = __

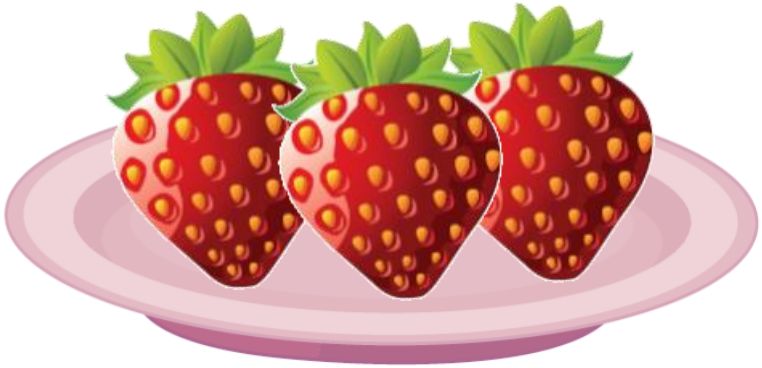

في الطبق

لم يؤكل منه

WWW.KweduFiles.Com

كم فراولة بقيت ؟

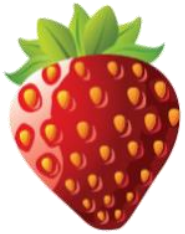

استكمل رسم العناصر

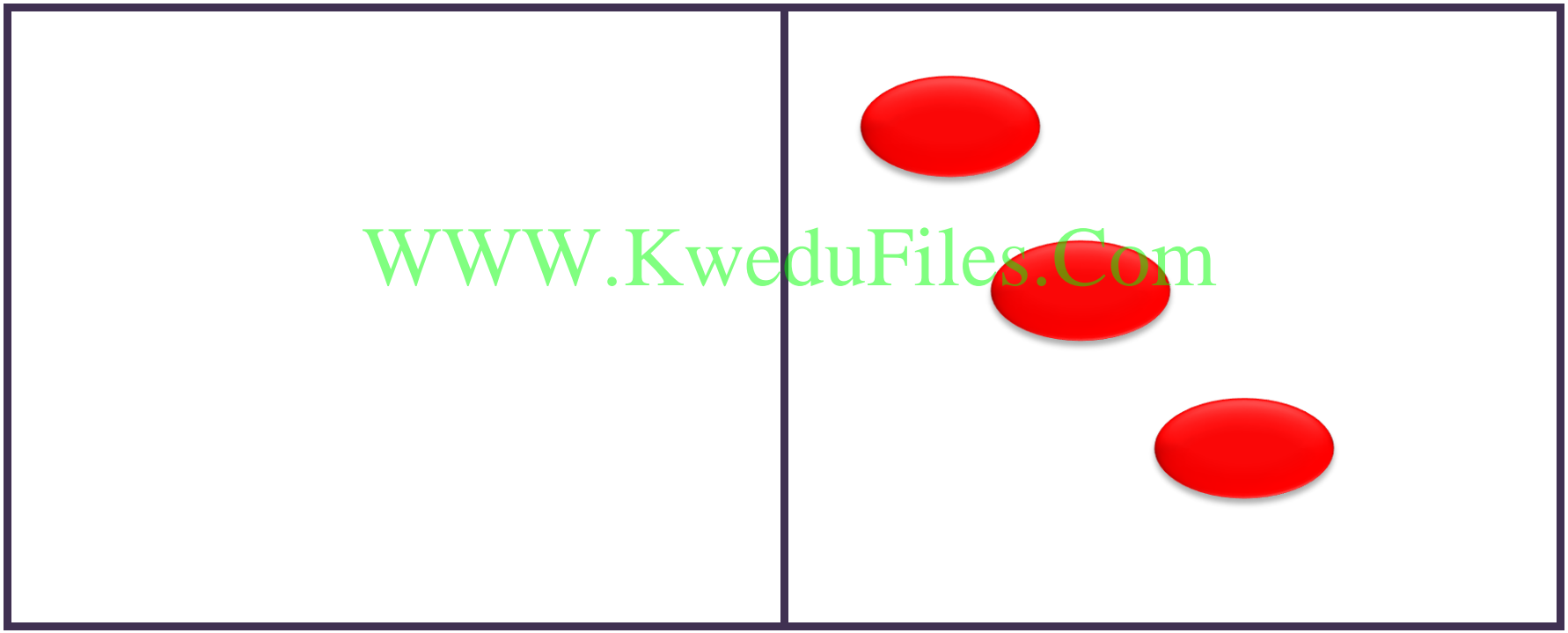

WWW.KweduFiles.Com

٣ + ٠ = ٣

اشطب ثم اطرح

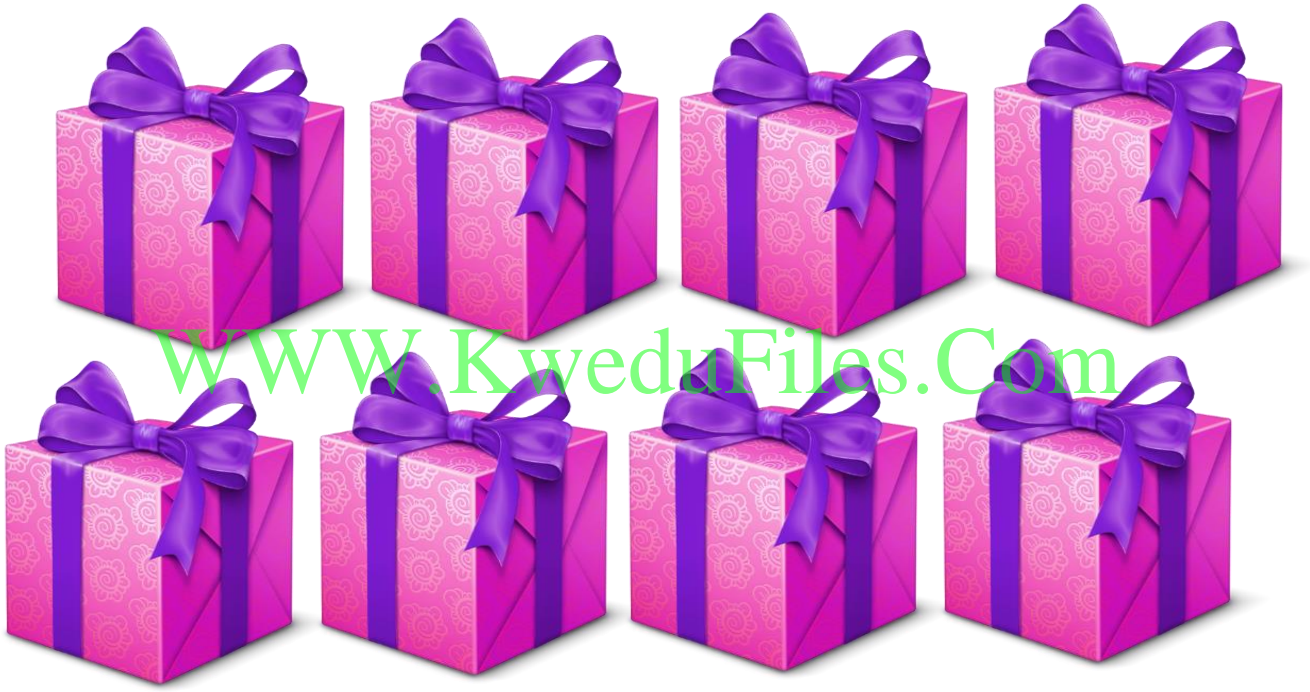

WWW.KweduFiles.Com

٨ - ٠ = ____

أكمل

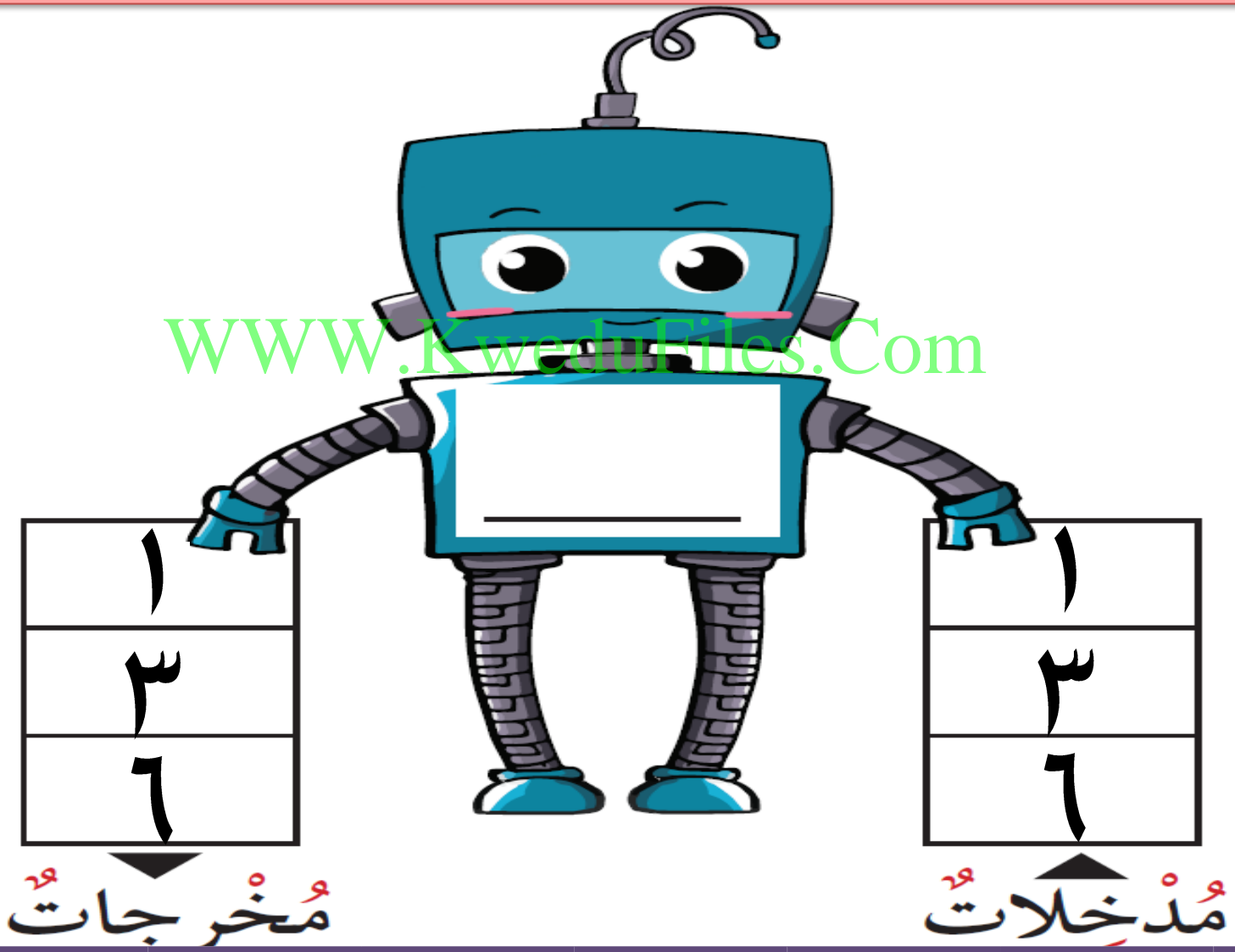

WWW.KweduFiles.Com

أوجد الناتج

٨

٠ +

٩

٠ −

WWW.KweduFiles.Com

أوجد الناتج

١١ − ٠ = ☐

٧ + ٠ = ☐

WWW.KweduFiles.Com

• مراجعة الوحدة السادسة

WWW.KweduFiles.Com

بند(٦-١٠)

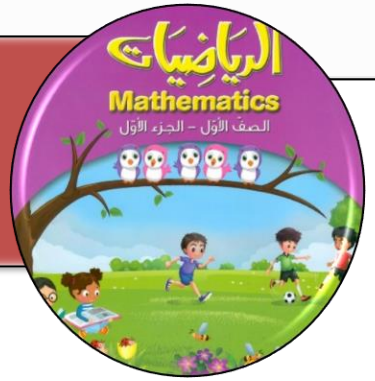

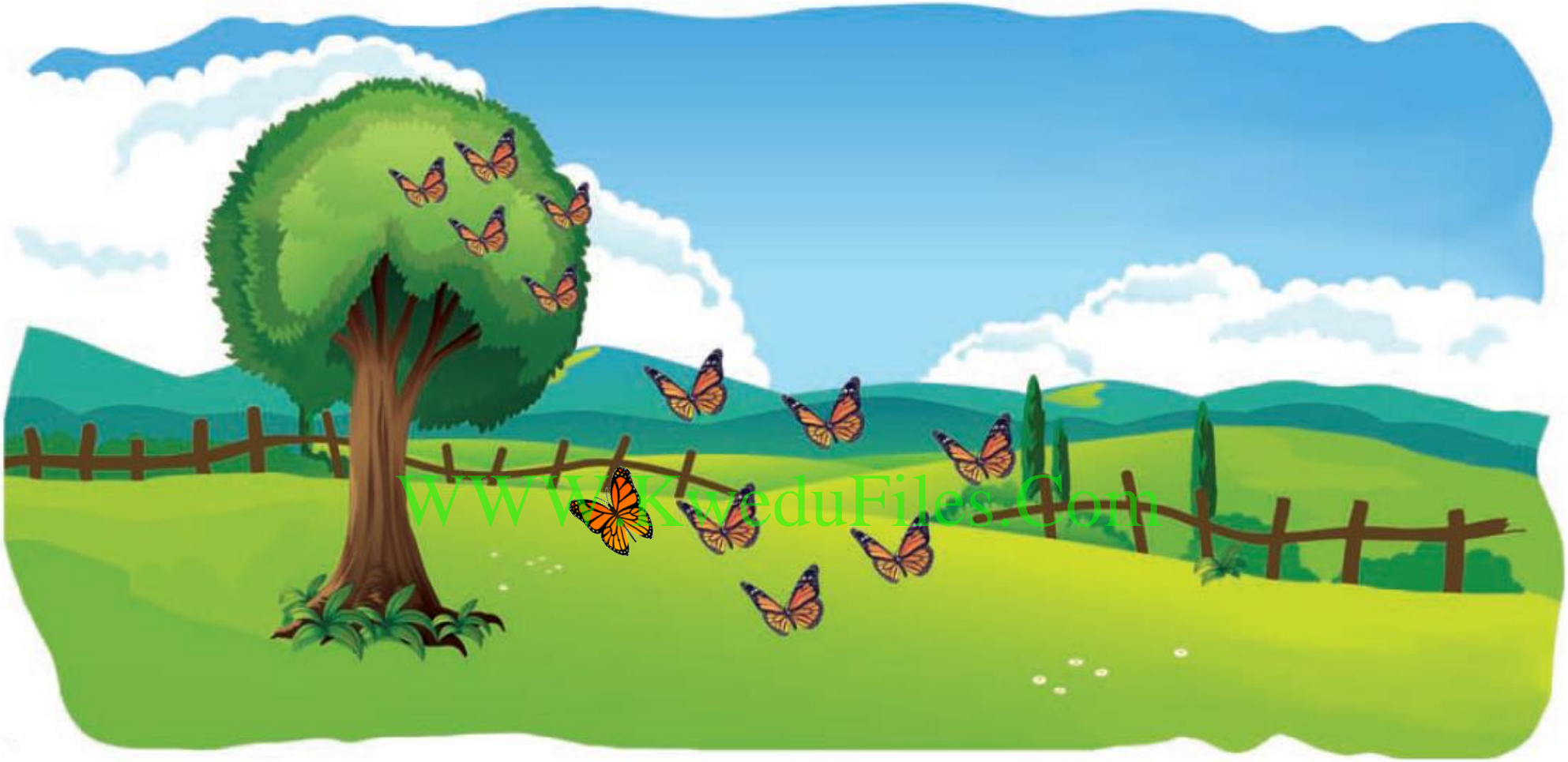

WWW.KweduFiles.Com

٥ فراشات على الشجرة انضمت إليها ٧ أخرى

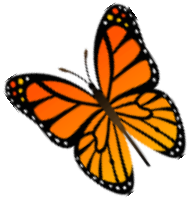

_____ = _____ ☐ _____

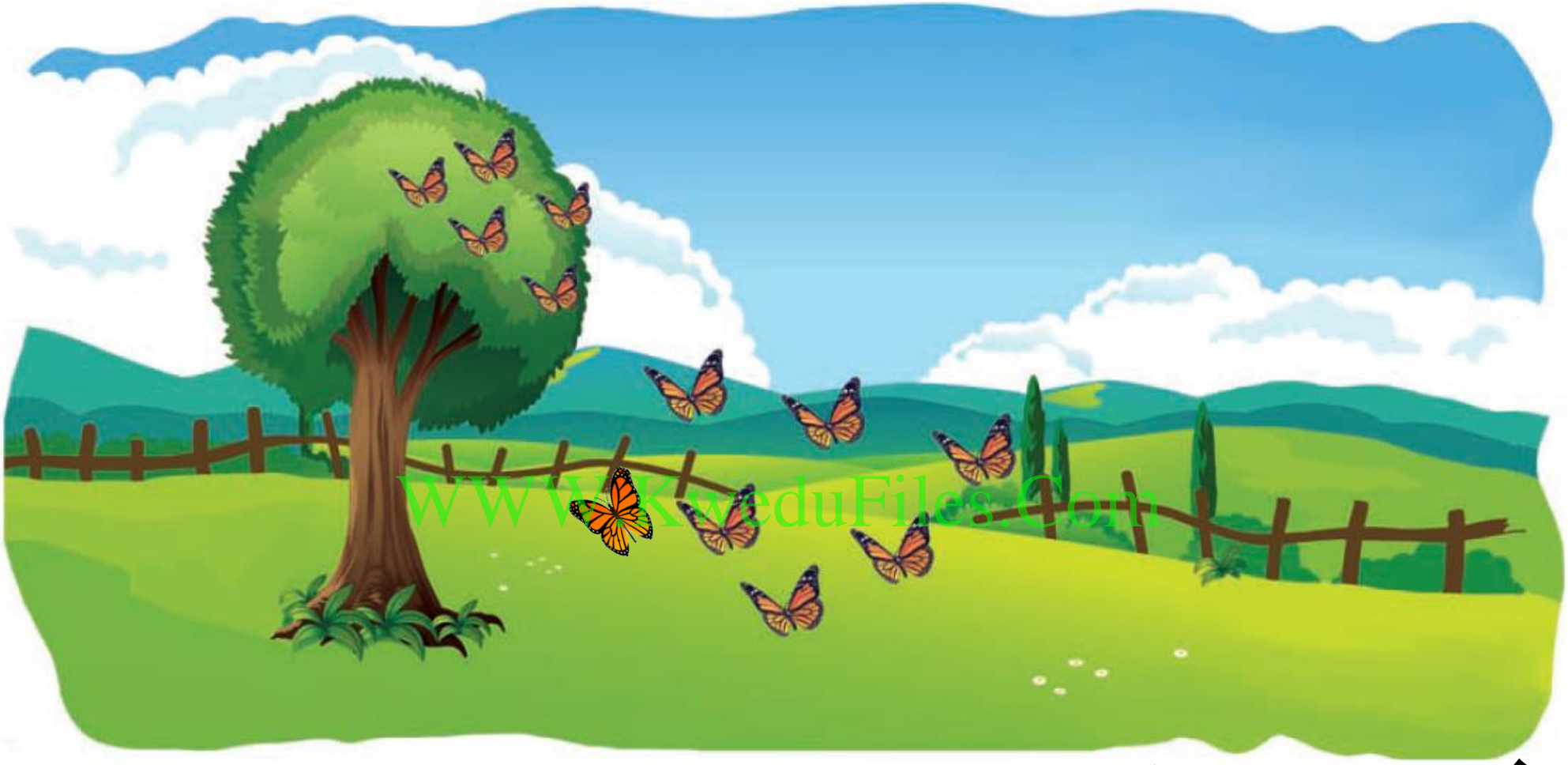

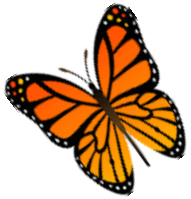

WWW.KweduFiles.Com

ثم طارت ٨ فراشات

_____ = _____ ☐ _____

استخدم هذه الأعداد

اكتب عبارة جمع / عبارة طرح

٨ ١٢ ٤

WWW.KweduFiles.Com

____ + ____ = ____

____ - ____ = ____

أكمل

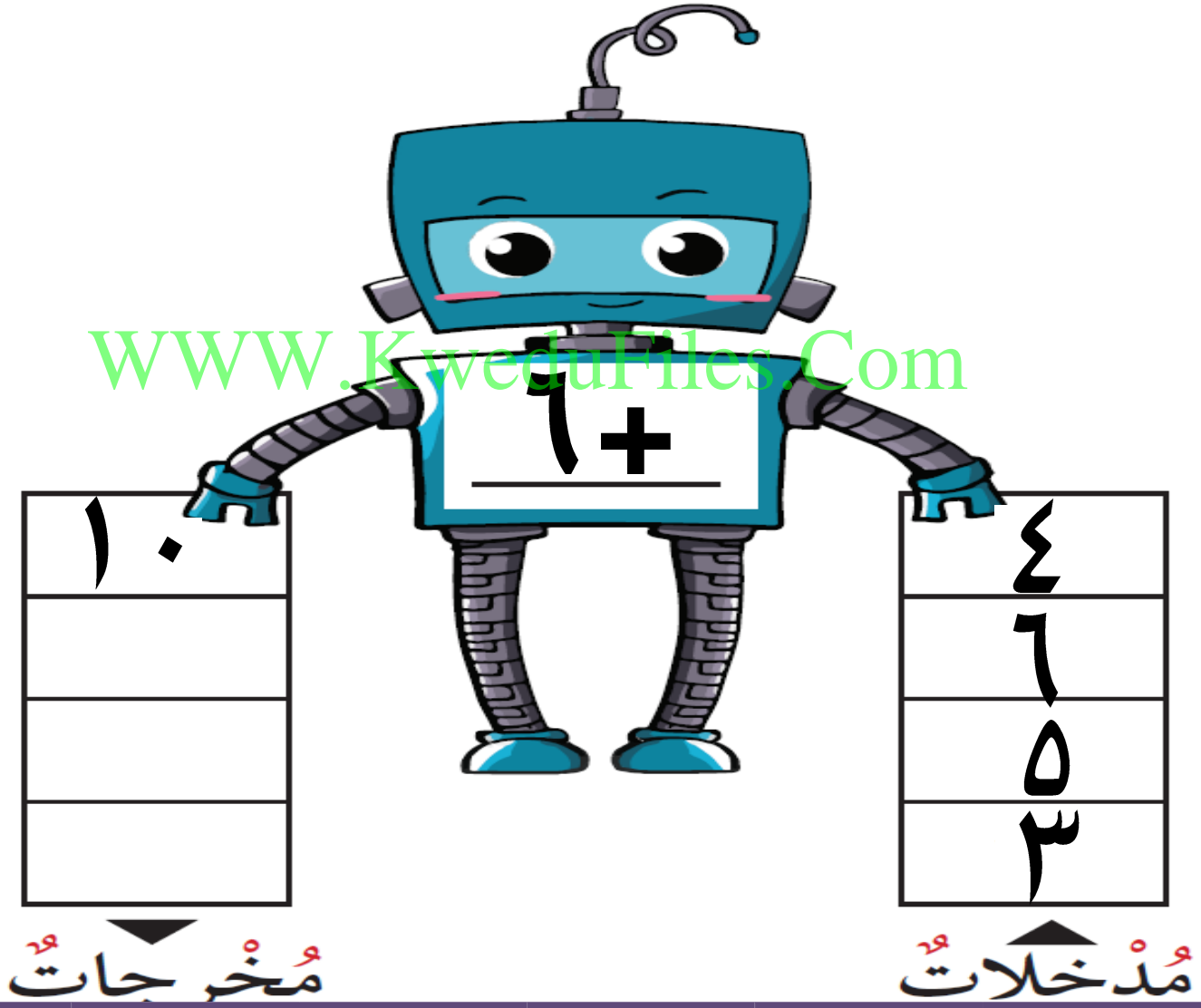

WWW.KweduFiles.Com

اكتب القاعدة . أكمل

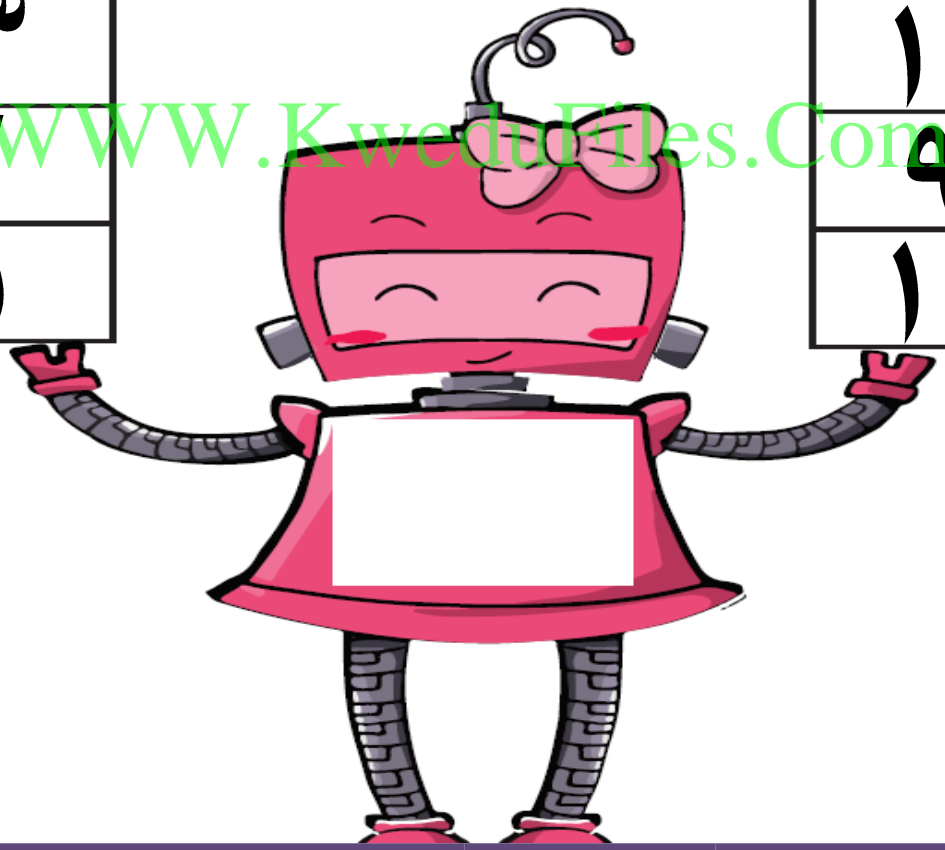

مُدْخِلاتٌ	مُخْرِجاتٌ
٨	١
١٠	٣
٩	٢
١٢	٥

WWW.KweduFiles.Com

اختر الإجابة الصحيحة بوضع

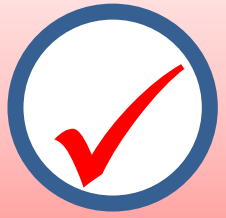

٦ + ٤

WWW.KweduFiles.Com

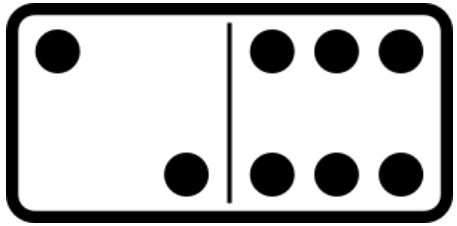

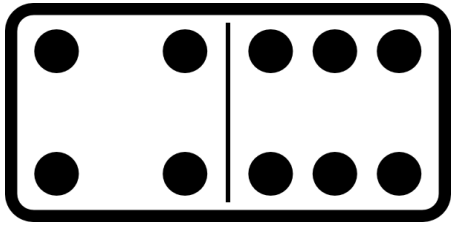

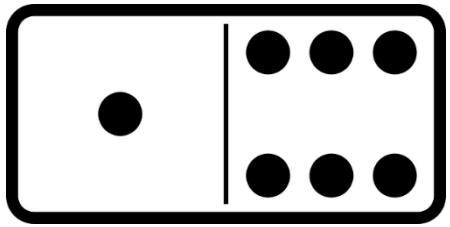

اختر الإجابة الصحيحة بوضع ✓

الناتج الأكبر هو :

WWW.KweduFiles.Com

١ + ٨ ○

٢ + ٨ ○

٠ + ٨ ○

اختر الإجابة الصحيحة بوضع ✓

التعبير الذي ناتجه لا يساوي ١١ هو

WWW.KweduFiles.Com

٧ + ٥ ○

٨ + ٣ ○

٩ + ٢ ○

اختر الإجابة الصحيحة بوضع ✓

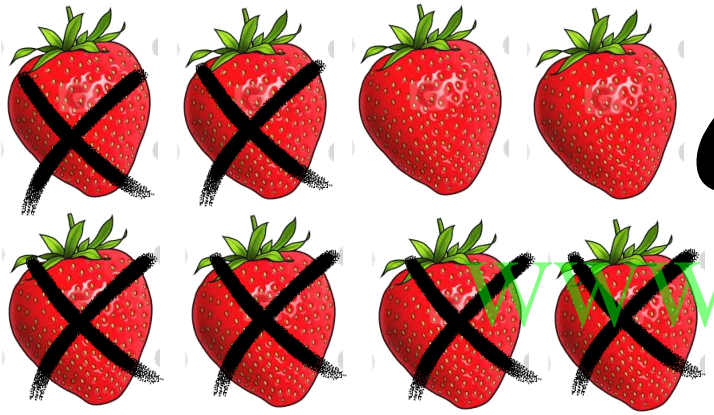

ناتج الطرح الدال على

هو

WWW.KweduFiles.Com

٨ ○

٦ ○

٢ ○