وزارة التربية
الإدارة العامة لمنطقة الأحمدي التعليمية
مدرسة هدية الابتدائية بنين

• وسائل الوحدة (١٠)

WWW.KweduFiles.Com

للصف الثاني

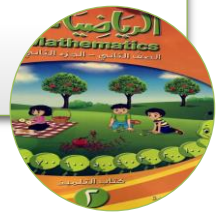

إعداد
• المعلمة : مشاعل القحطاني

إشراف
• رئيسة القسم : شيمة المطيري

• التقسيم بالتساوي (الأجزاء المتطابقة)

WWW.KweduFiles.Com

بند (١٠-١)

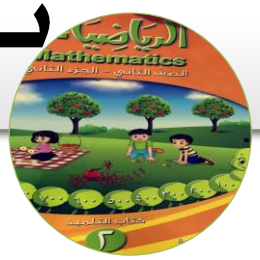

استخدم ألوانا مختلفة لتوضيح المجموعات المتساوية

مجموعتان متساويتان

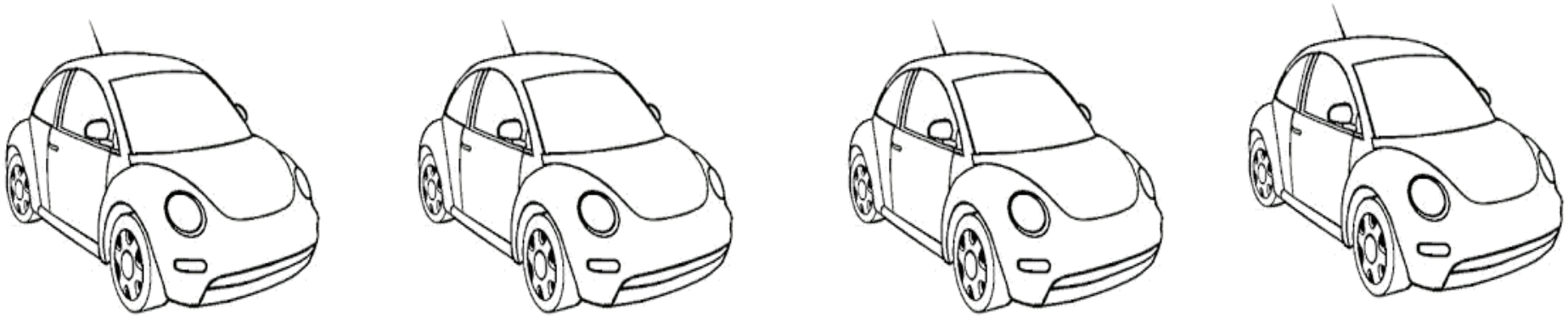

WWW.KweduFiles.Com

استخدم ألوانا مختلفة لتوضيح المجموعات المتساوية

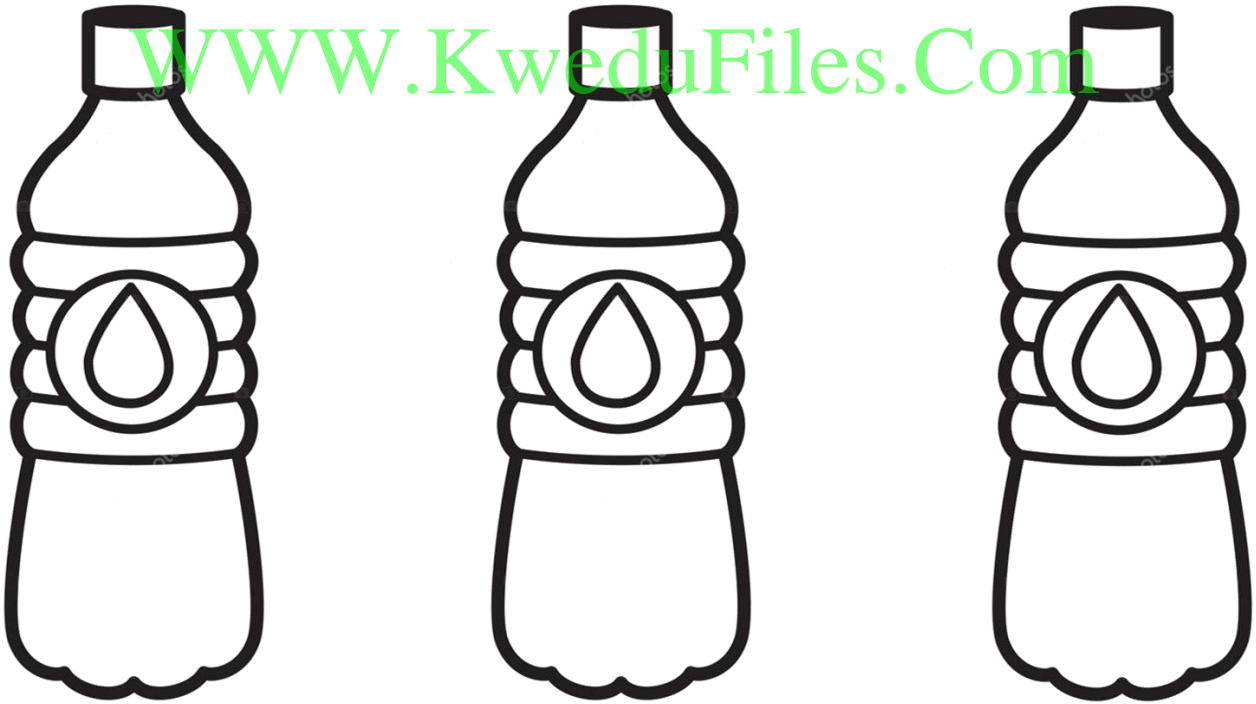

٣ مجموعات متساوية.

WWW.KweduFiles.Com

استخدم ألوانا مختلفة لتوضيح المجموعات المتساوية.

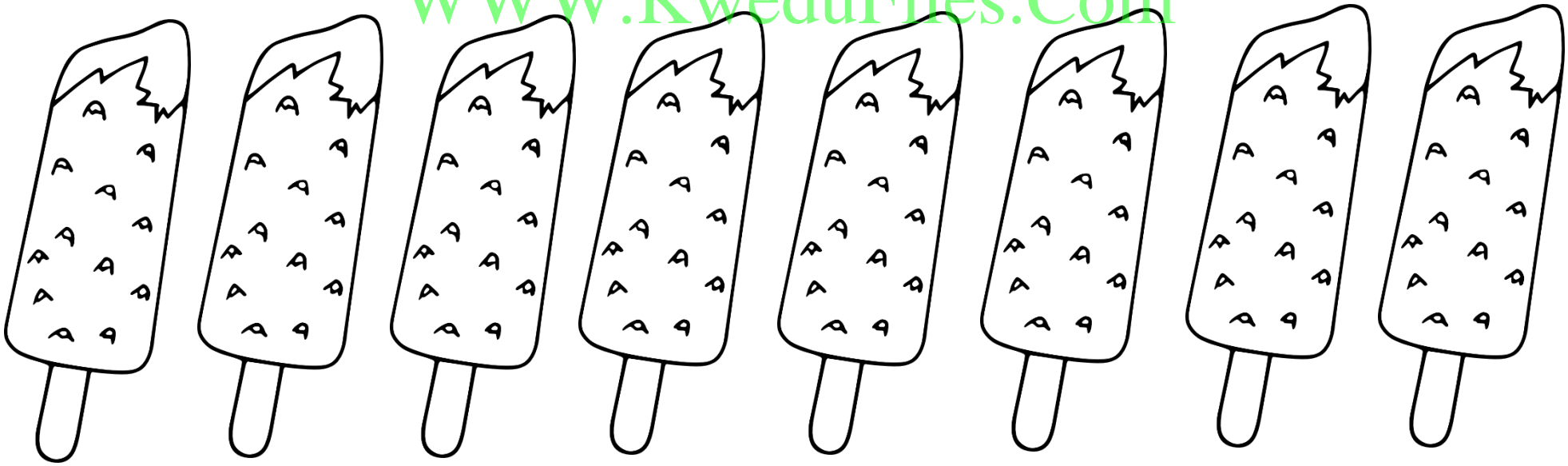

٤ مجموعات متساوية.

WWW.KweduFiles.Com

أكمل الرسم لتحصل على مجموعات متساوية.

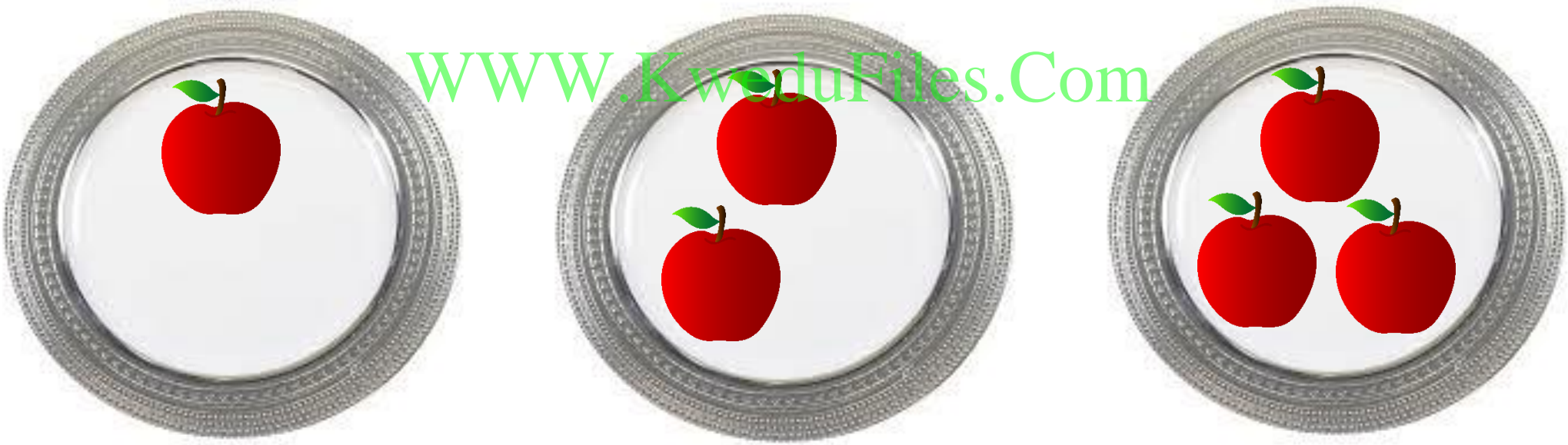

WWW.KweduFiles.Com

استخدم الألوان المختلفة لتوضيح الأجزاء المتطابقة

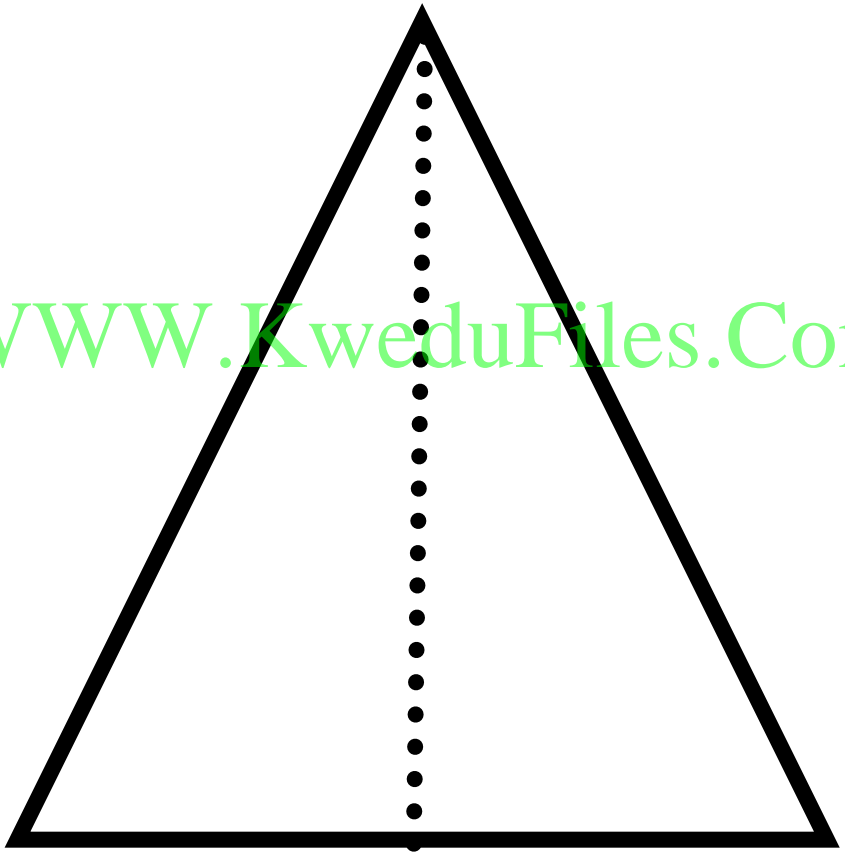

WWW.KweduFiles.Com

استخدم الألوان المختلفة لتوضيح الأجزاء المتطابقة

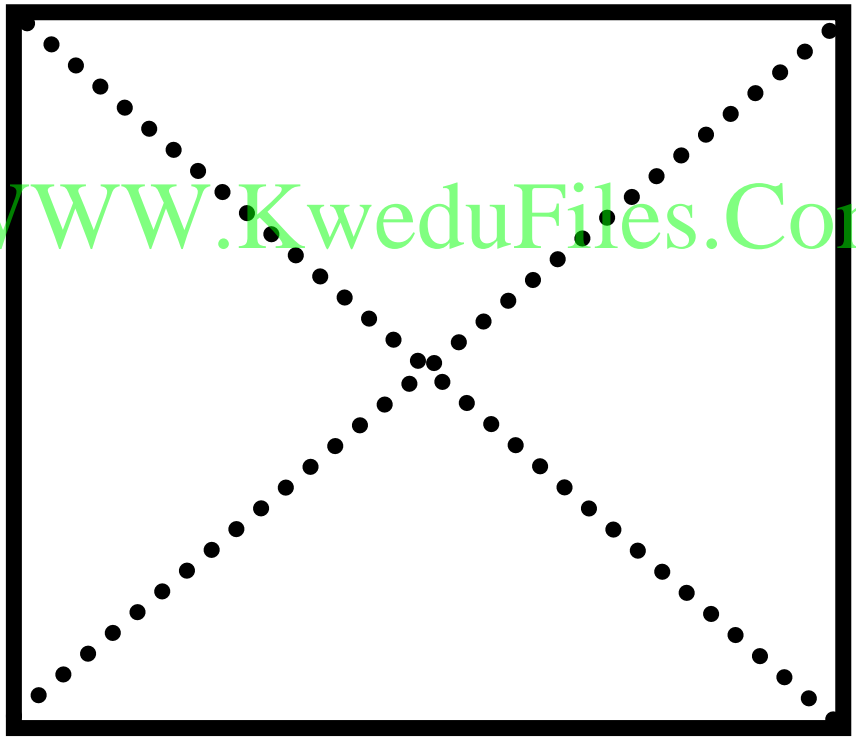

WWW.KweduFiles.Com

هل يمكن تجزئ الشكل السابق إلى أجزاء متطابقة بطريقة مختلفة؟

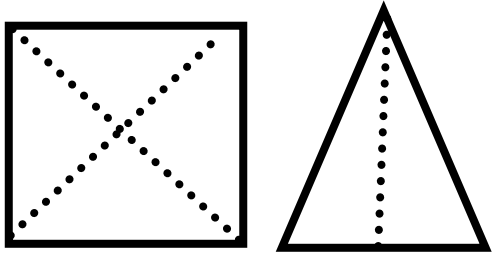

وضح ذلك بالرسم .

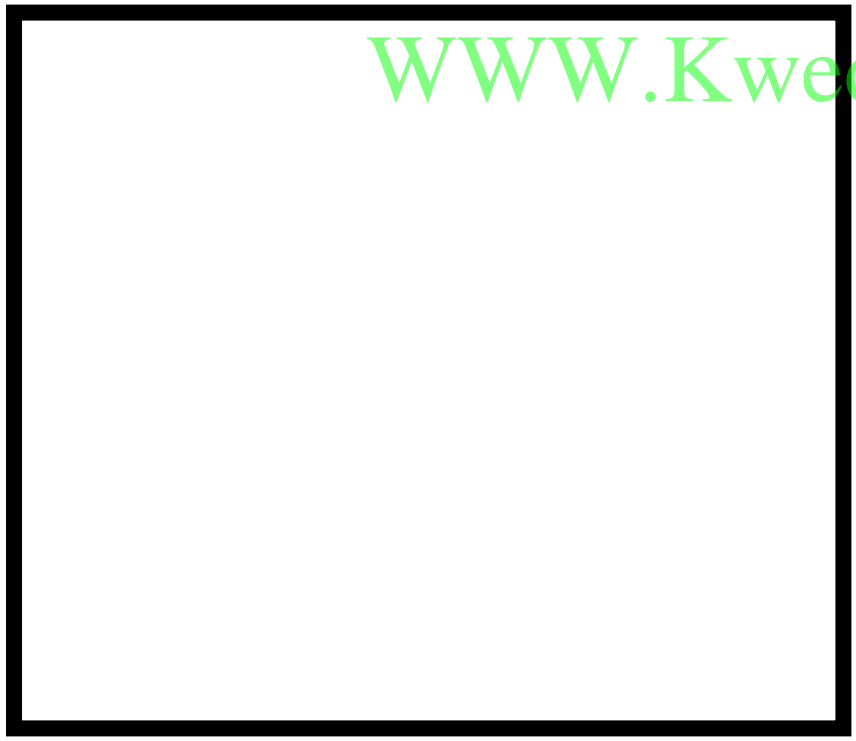

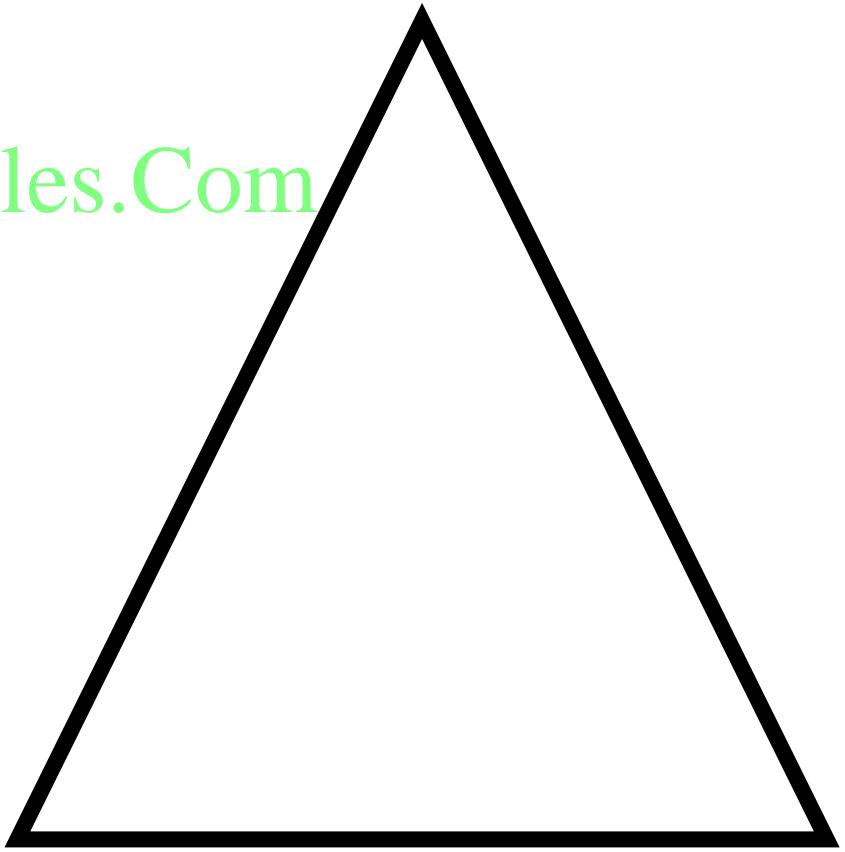

WWW.KweduFiles.Com

النصف

WWW.KweduFiles.Com

بند (١٠-٢)

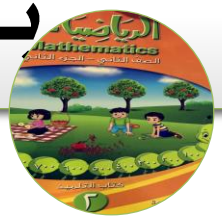

حوط ما يمثل النصف

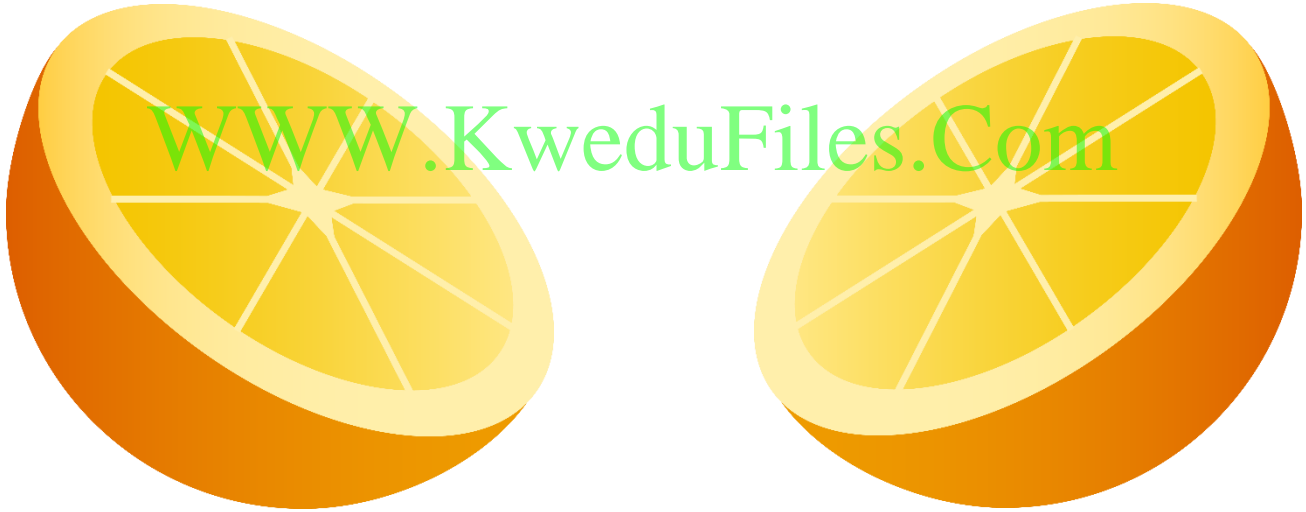

WWW.KweduFiles.Com

حوط ما يمثل النصف

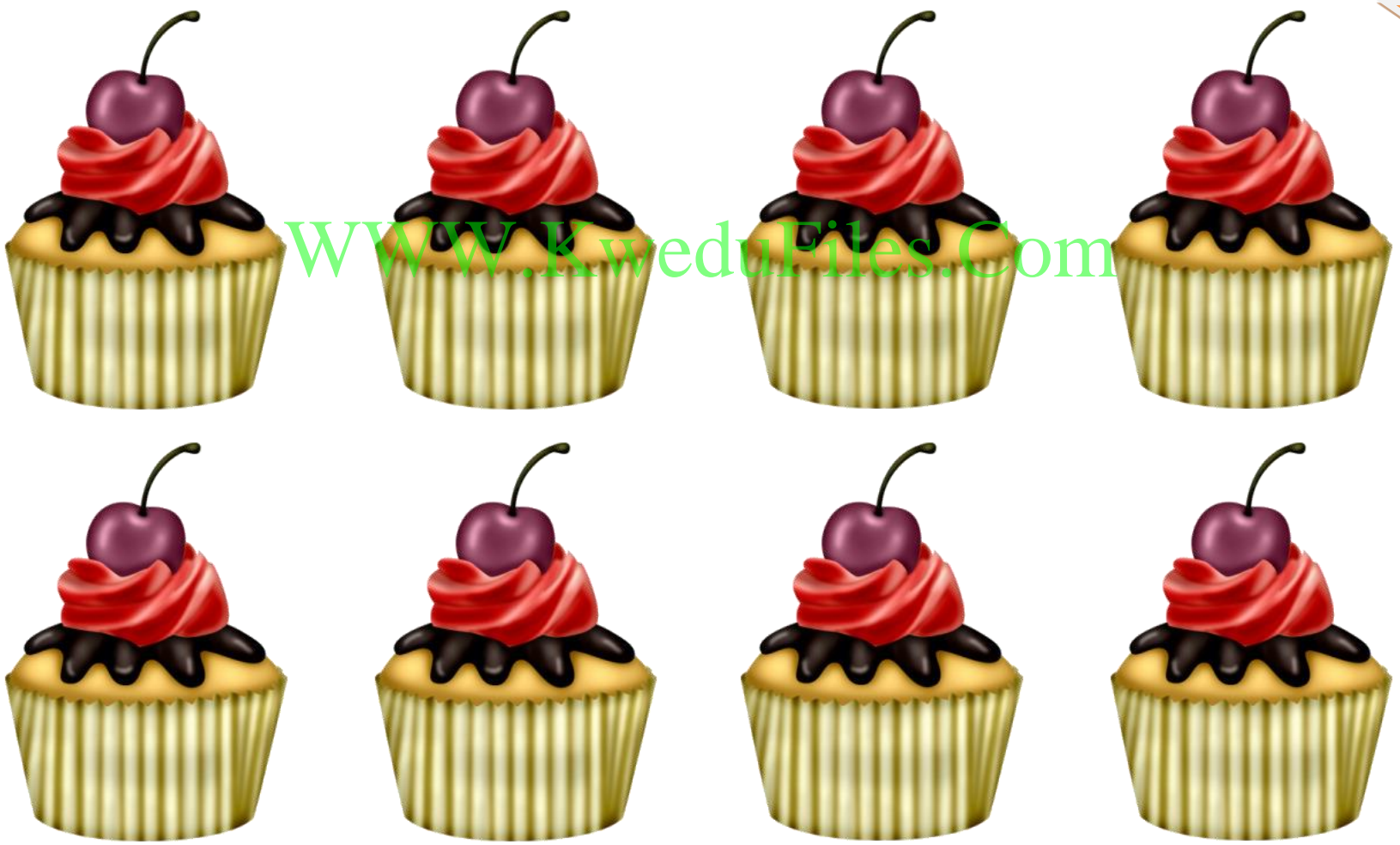

WWW.KweduFiles.Com

لون ما يمثل النصف

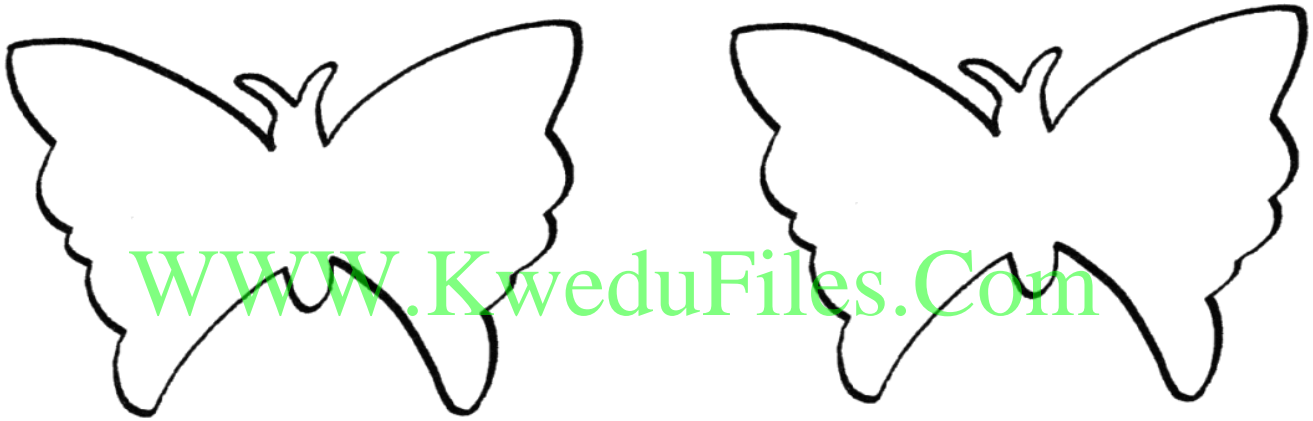

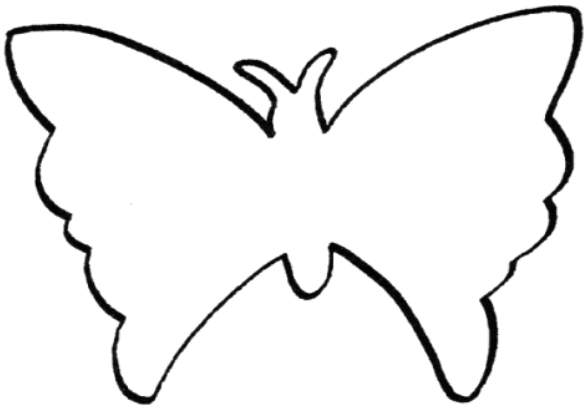

WWW.KweduFiles.Com

لون ما يمثل النصف

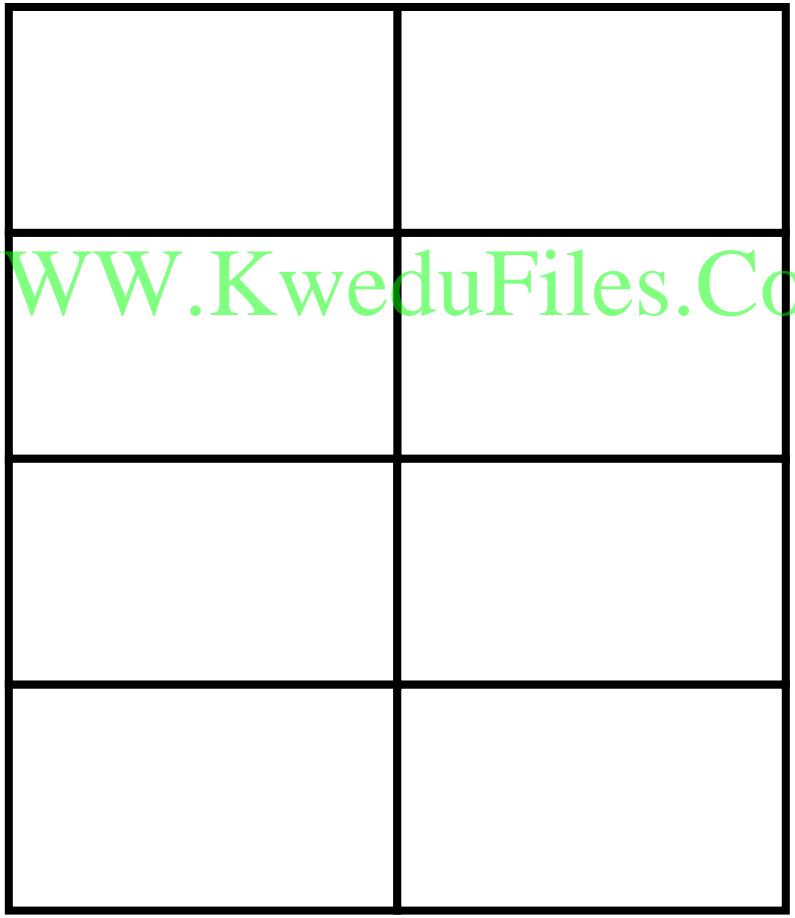

WWW.KweduFiles.Com

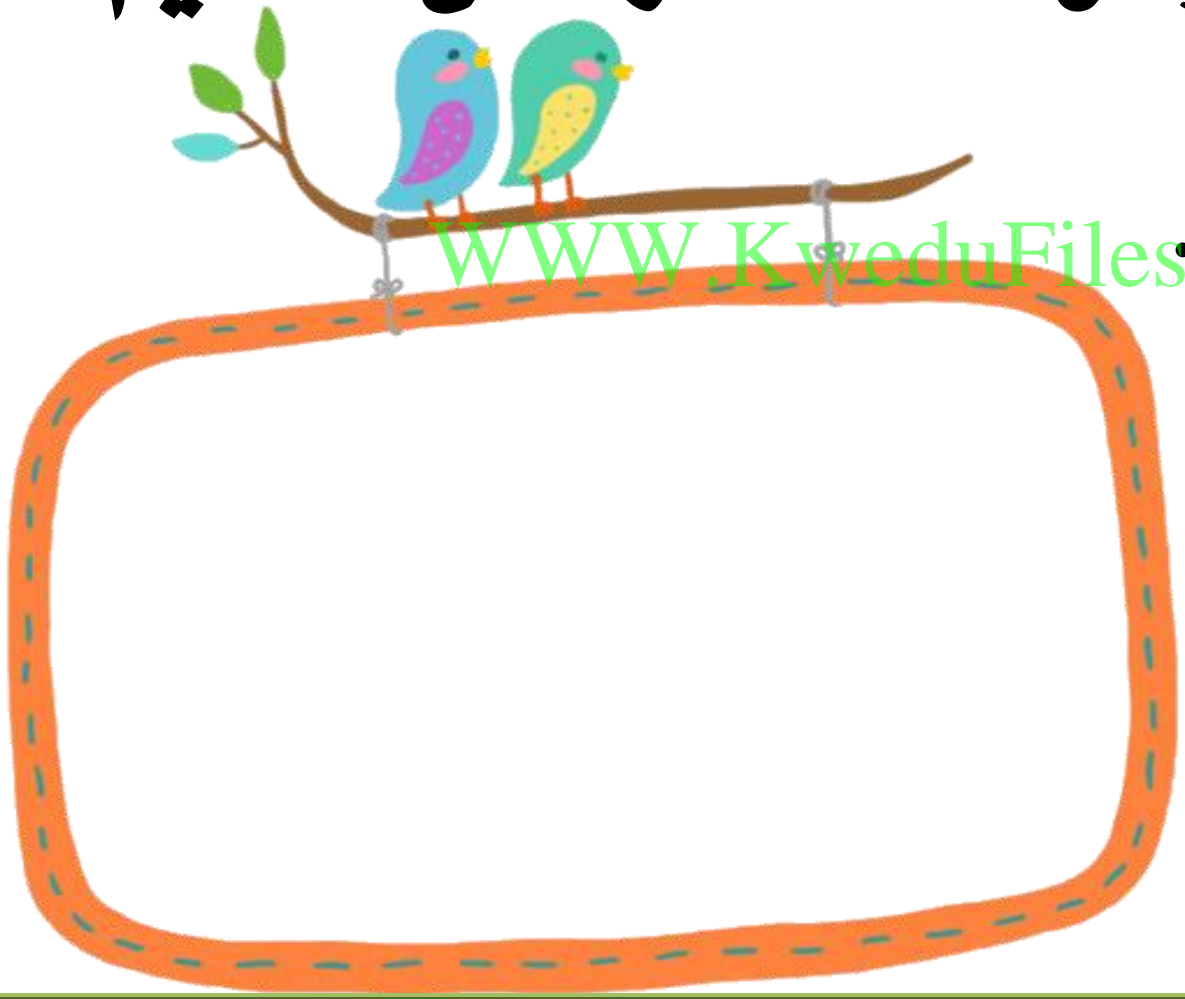

لدى سارة ٤ تريد تقسيمها بالتساوي على

صديقتيها رشا و أمل . ساعد سارة على التقسيم .

وضح إجابتك بالرسم:

WWW.KweduFiles.Com

الثلث

WWW.KweduFiles.Com

بند (١٠-٣)

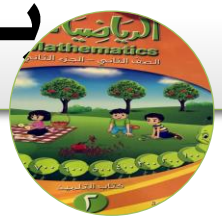

حوط ما يمثل الثلث

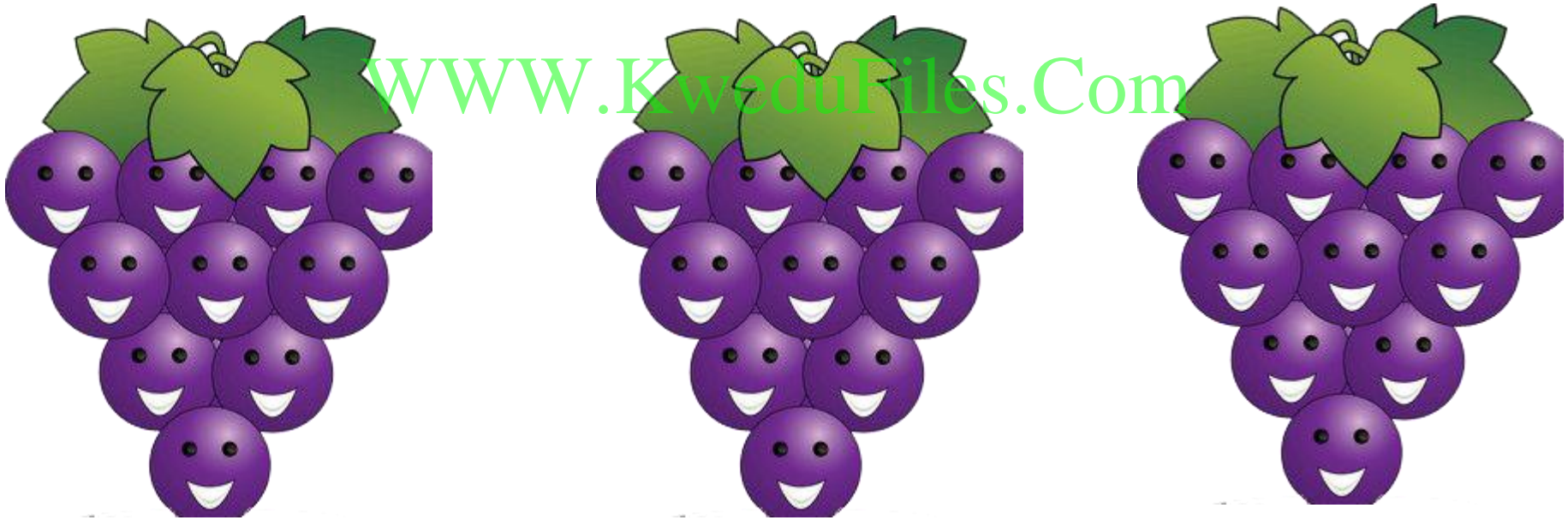

WWW.KweduFiles.Com

حوط ما يمثل الثلث

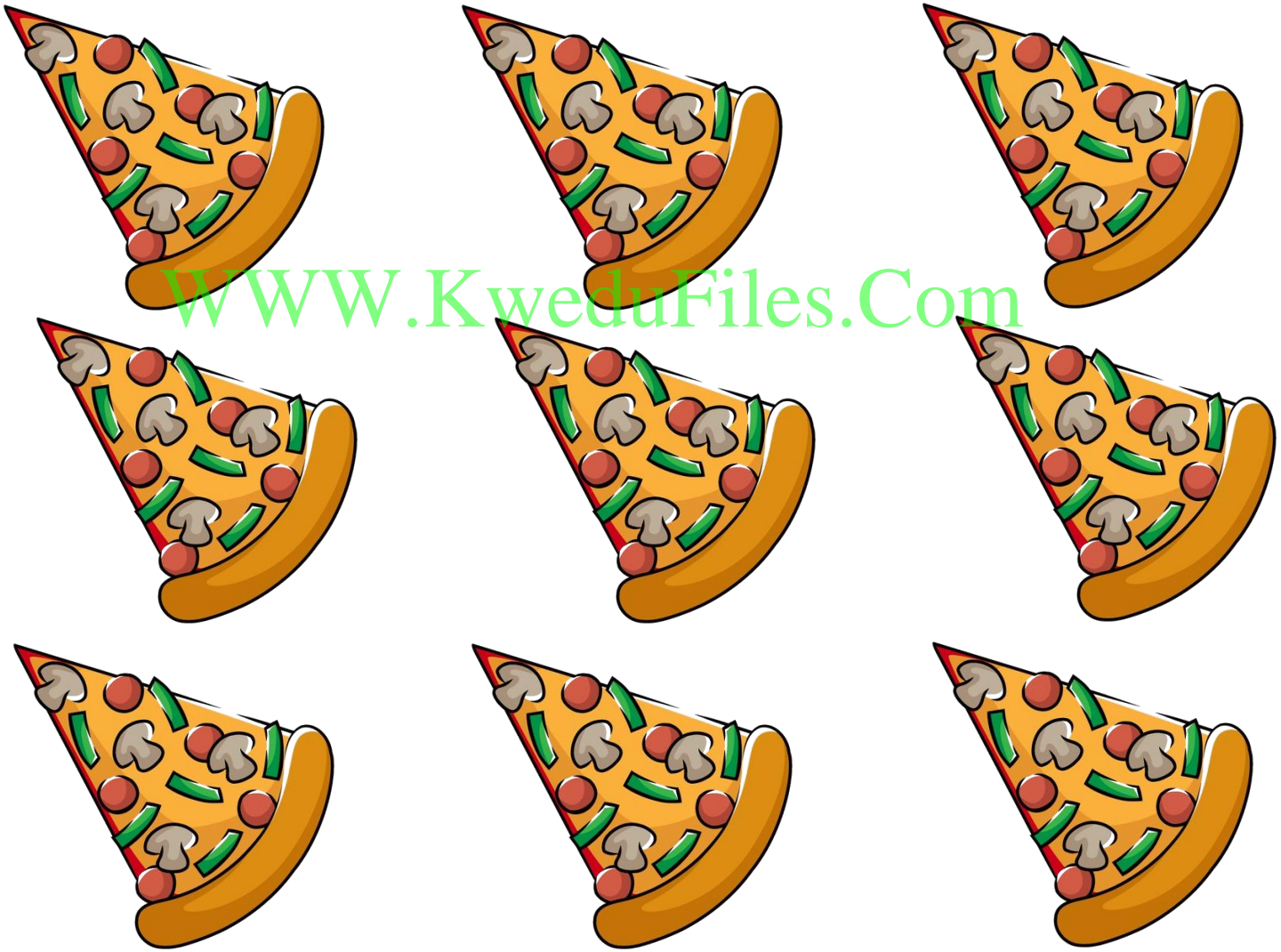

WWW.KweduFiles.Com

لون ما يمثل الثلث

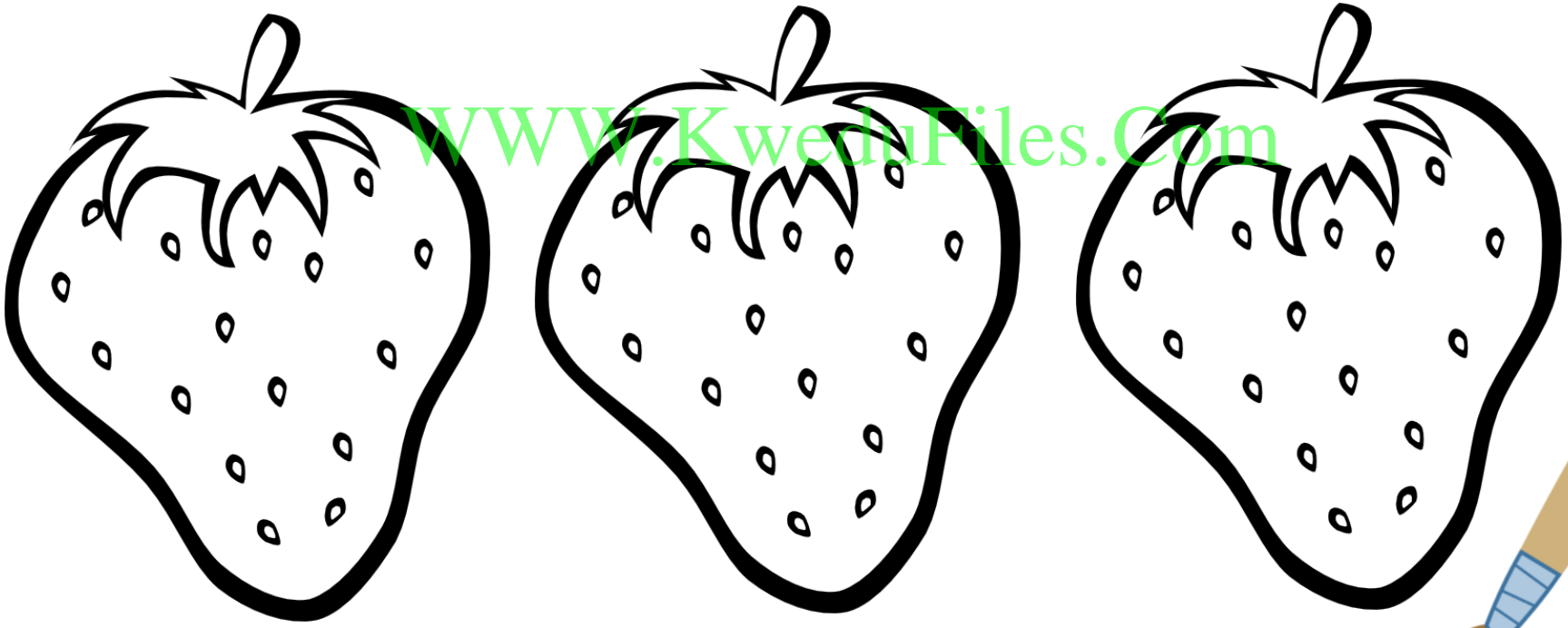

WWW.KweduFiles.Com

لون ما يمثل الثلث

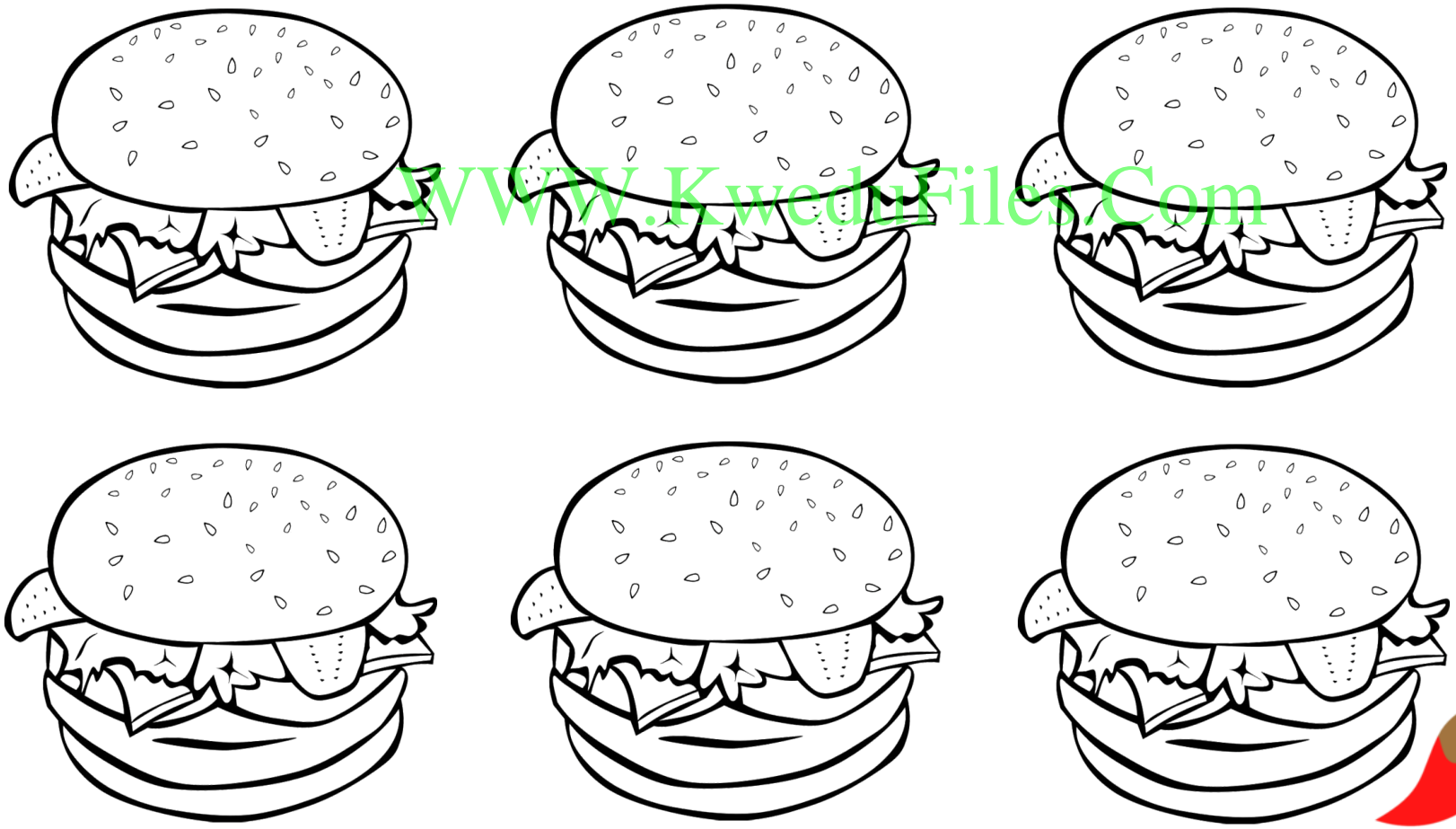

WWW.KweduFiles.Com

لون ما يمثل الثلث

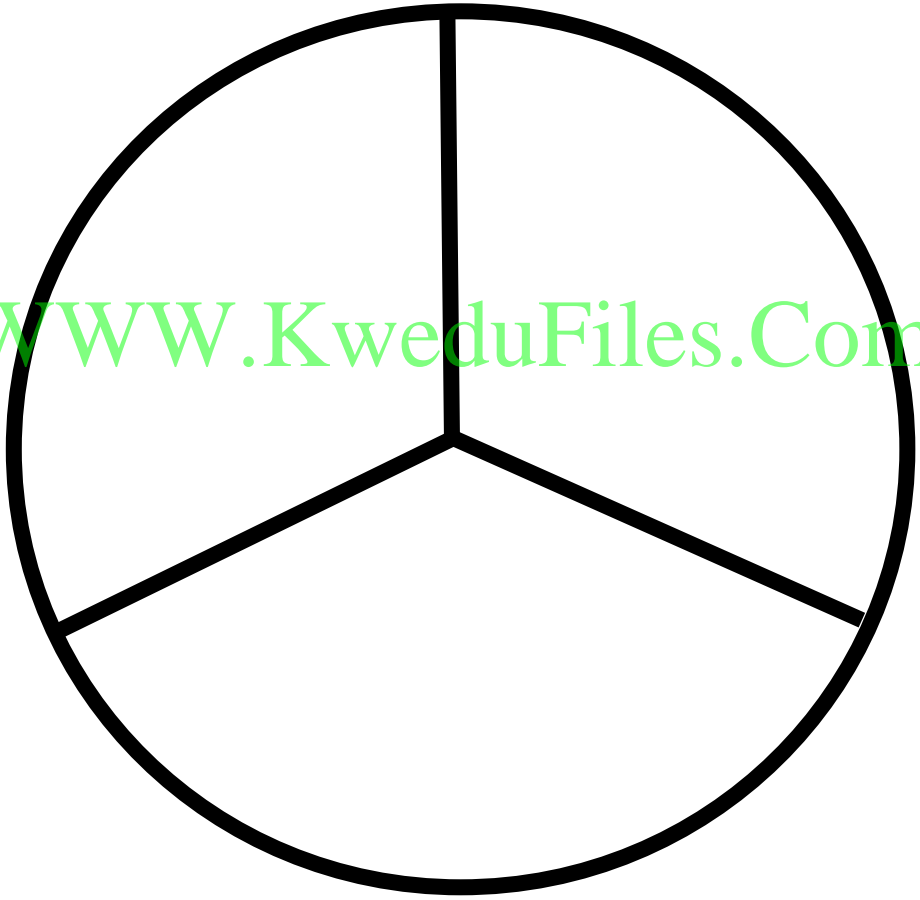

WWW.KweduFiles.Com

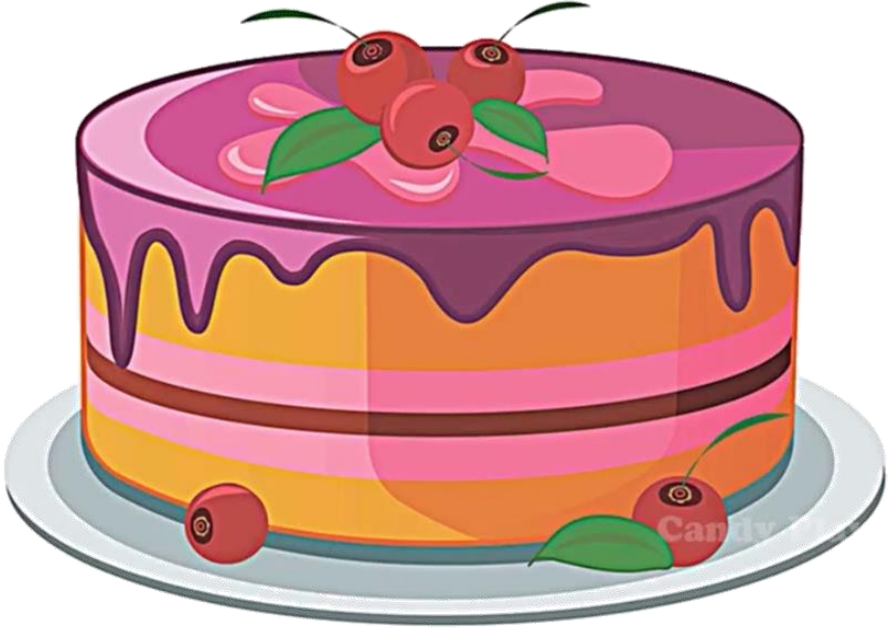

لدى محمد كعكة دائرية يريد تقسيمها بالتساوي

بين ثلاثة من أخوته . فإلى كم جزء يستطيع تقسيمها ؟ .

ساعد محمد على التقسيم. وضح إجابتك بالرسم.

WWW.KweduFiles.Com

•الربع

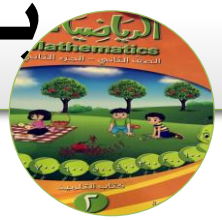

WWW.KweduFiles.Com

بند(١٠-٤)

حوط ما يمثل الربع

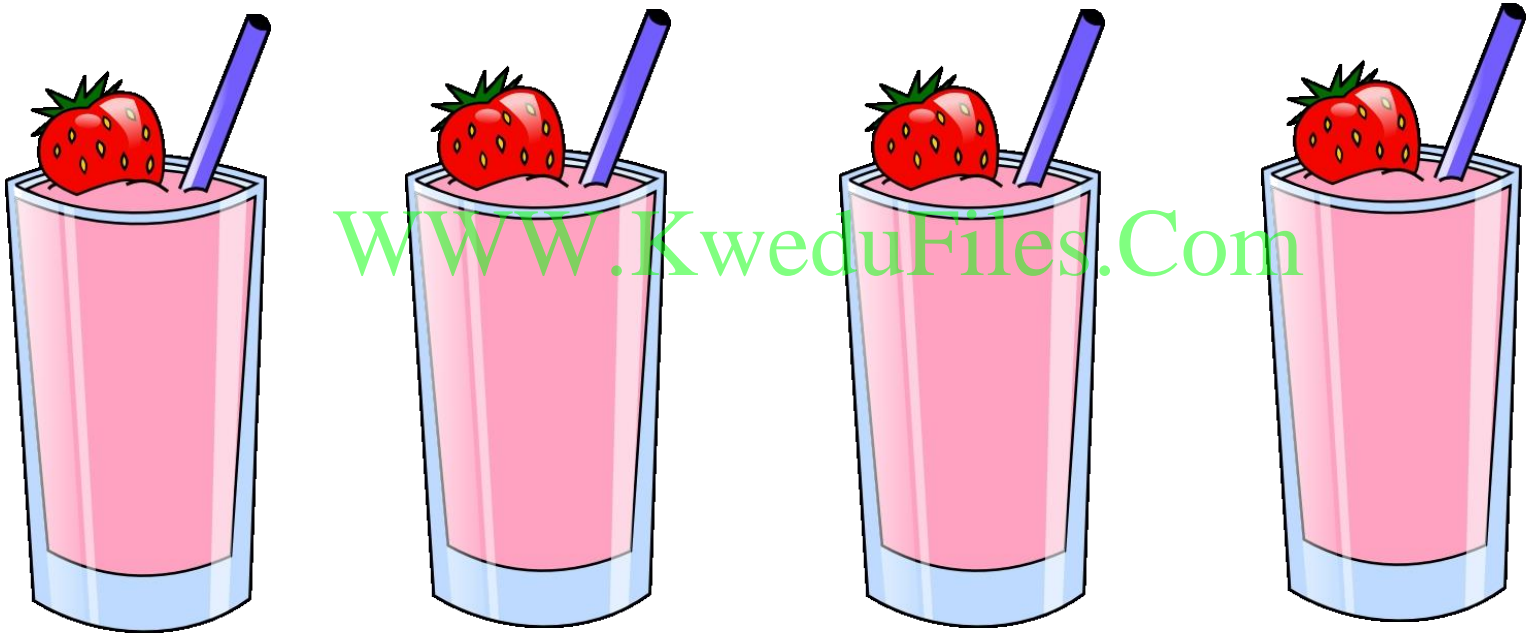

WWW.KweduFiles.Com

حوط ما يمثل الربع

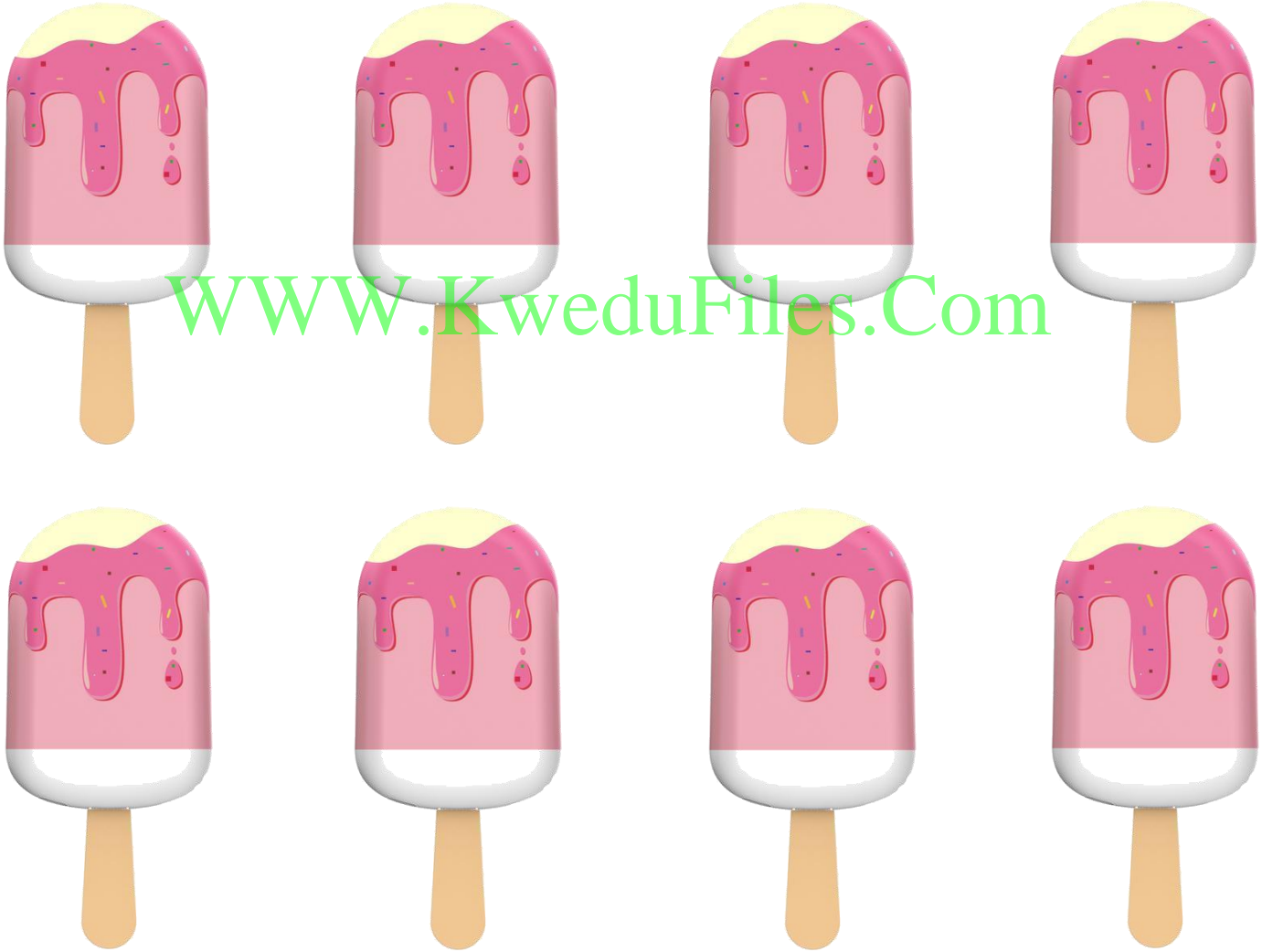

WWW.KweduFiles.Com

لون ما يمثل الربع

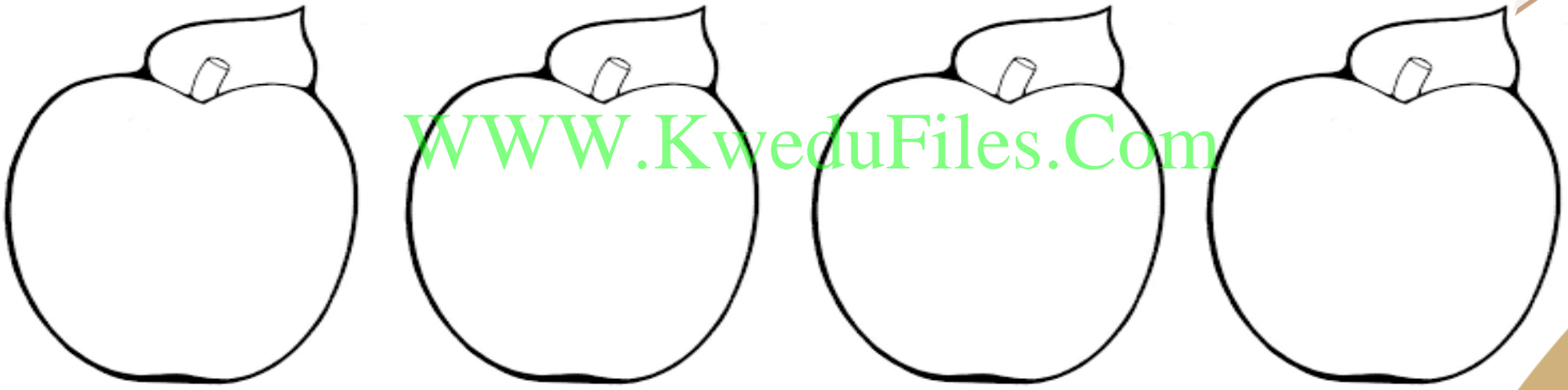

WWW.KweduFiles.Com

لون ما يمثل الربع

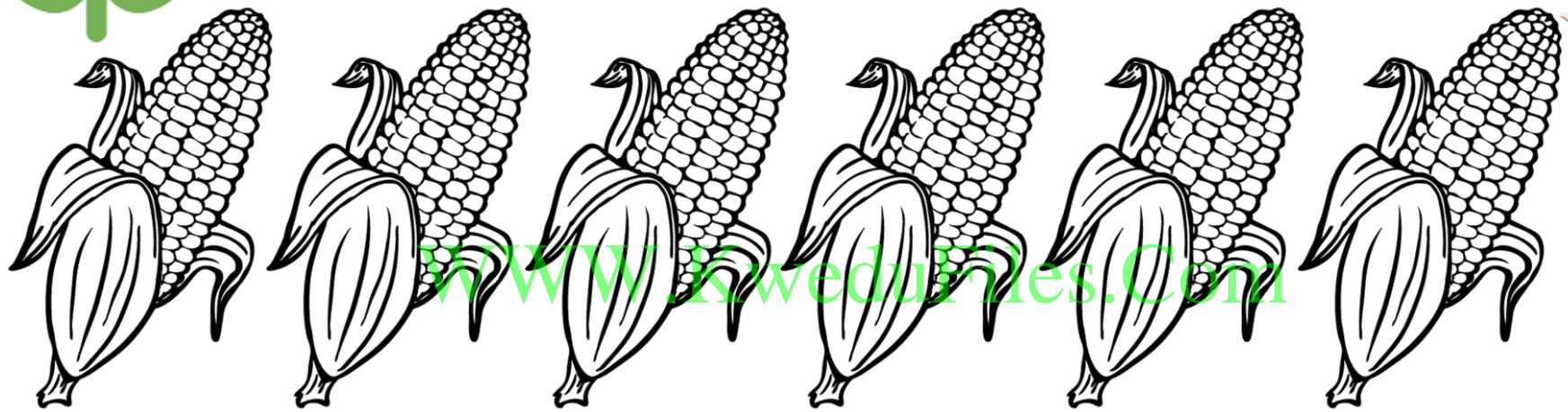

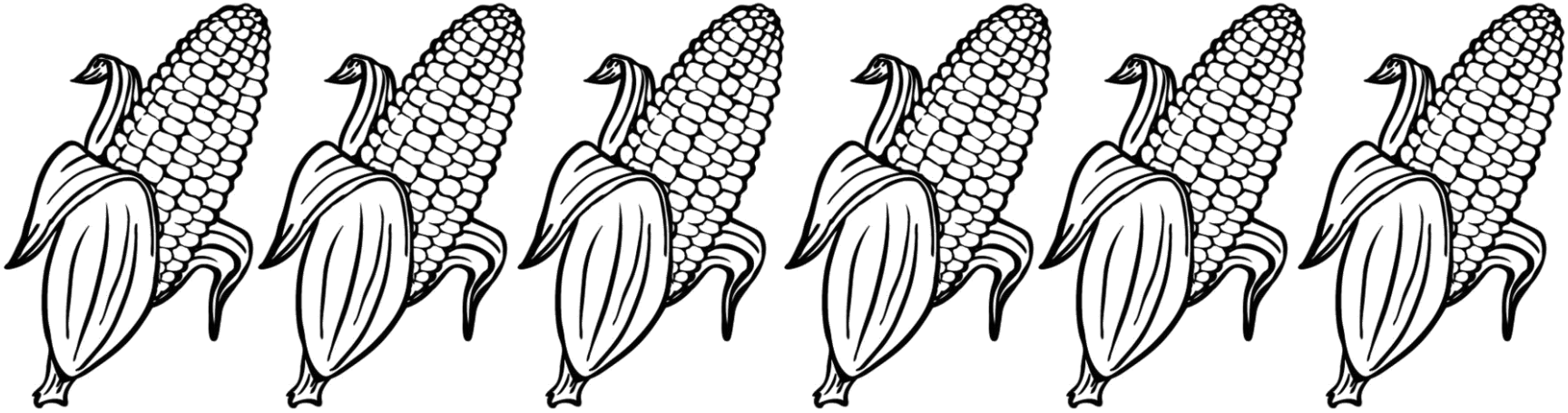

WWW.Kwedufiles.Com

لون ما يمثل الربع

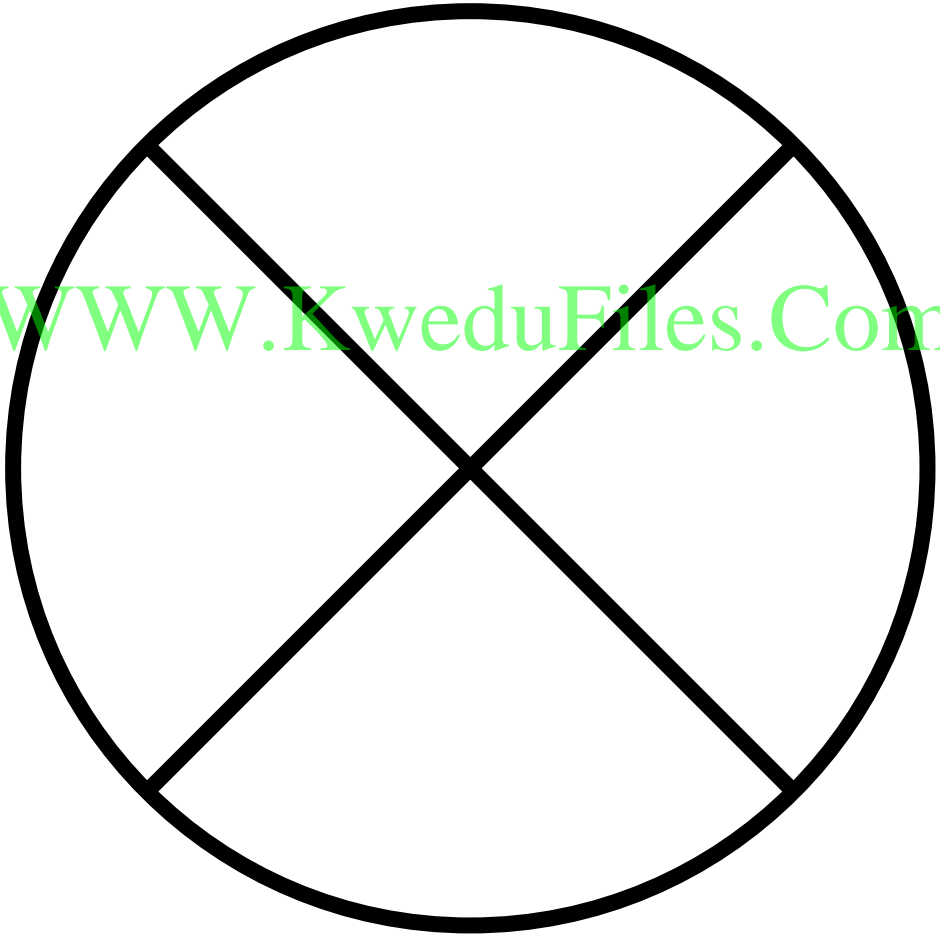

WWW.KweduFiles.Com

لون ما يمثل الربع

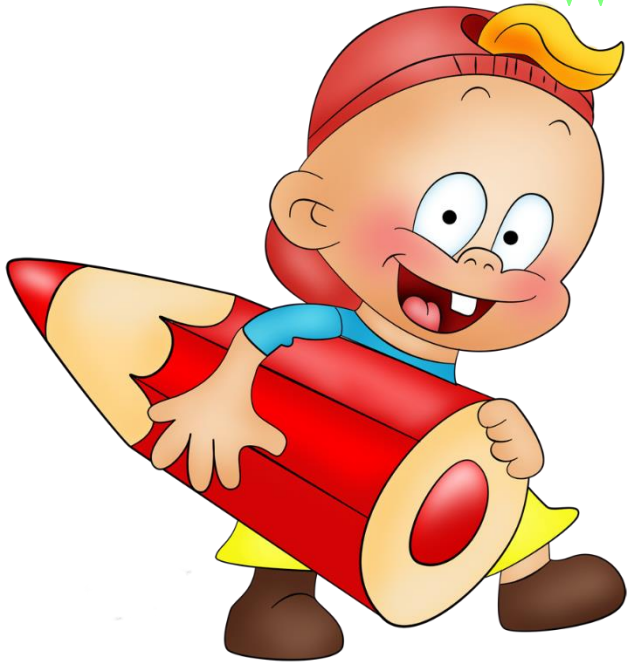

WWW.KweduFiles.Com

لدى مريم ٢ 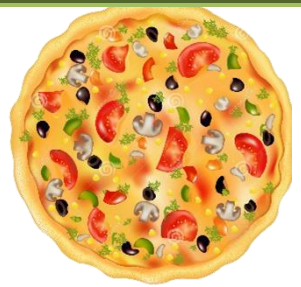 تريد تقسيمها إلى أجزاء

متساوية على ٤ من صديقاتها. إلى كم جزء تستطيع ريم أن

تقسم 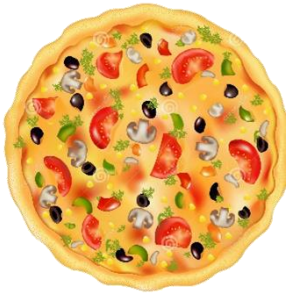 الواحدة ؟

وضح إجابتك بالرسم.

WWW.KweduFiles.Com

• مراجعة الوحدة العاشرة

WWW.KweduFiles.Com

بند (١٠-٥)

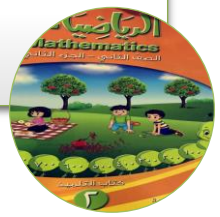

استخدم ألواناً مختلفة لتوضيح المجموعات المتساوية

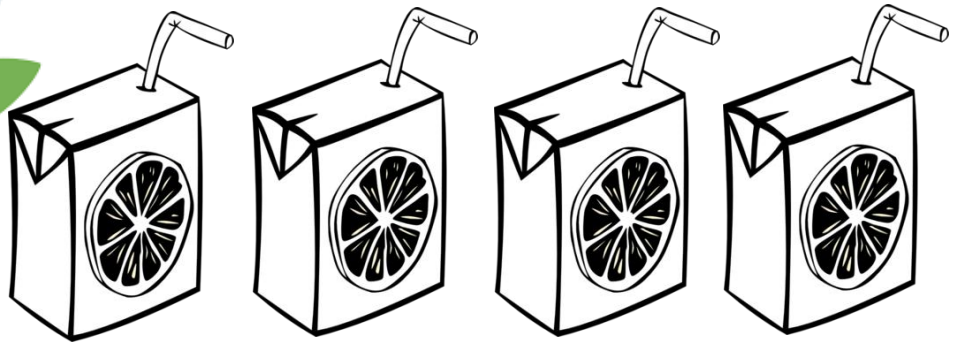

أ ٤ مجموعات متساوية.

WWW.KweduFiles.Com

ب مجموعتان متساويتين .

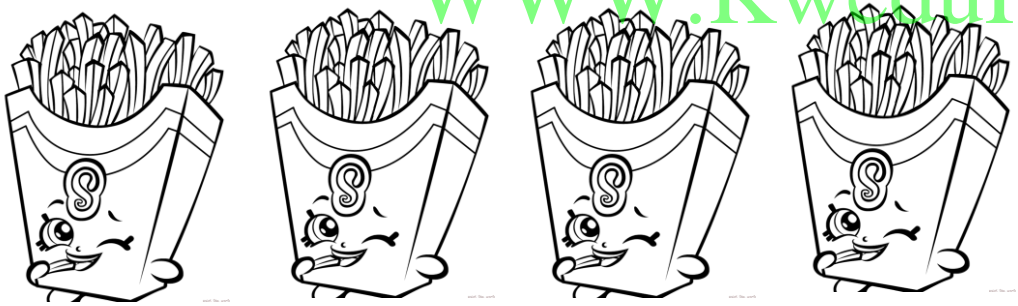

ج ٣ مجموعات متساوية.

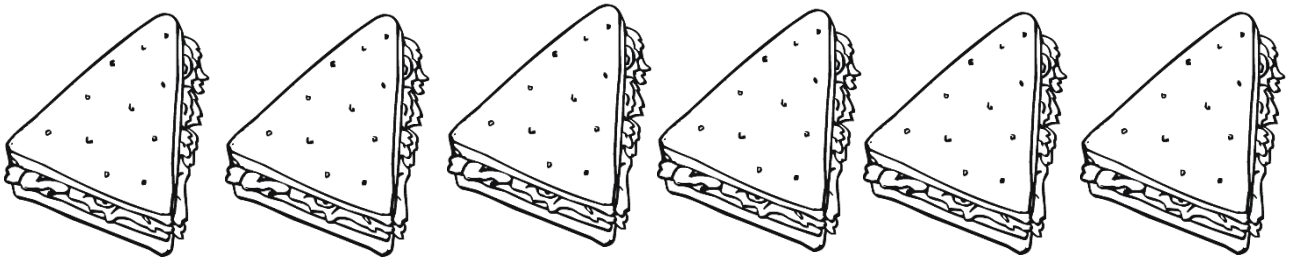

لون ثلث عدد الكمثرى

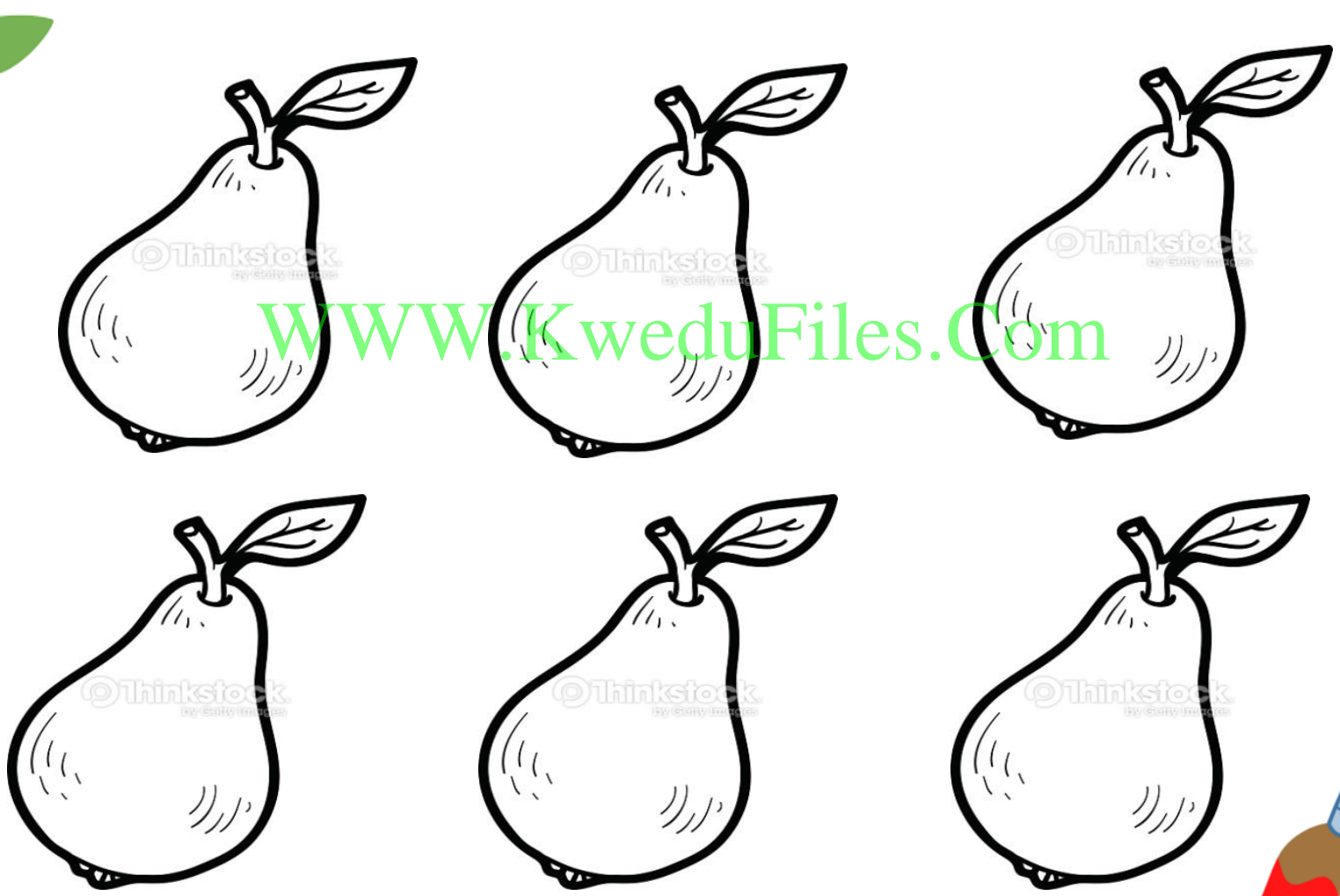

WWW.KweduFiles.Com

حوط الشكل الذي قسم إلى جزءين متطابقين .

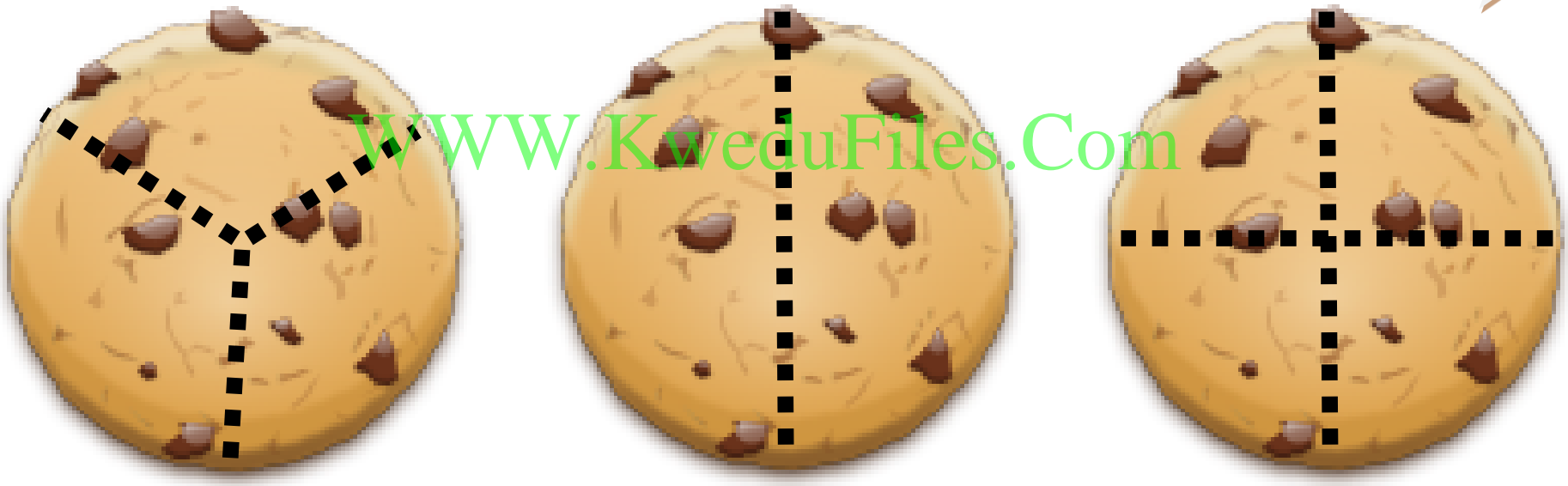

WWW.KweduFiles.Com

حوط ما يمثل الربع

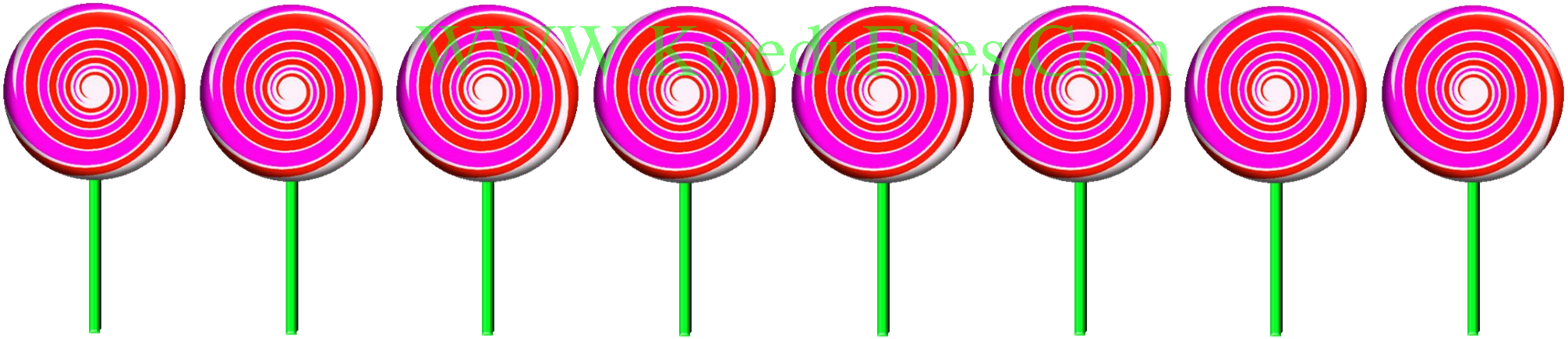

WWW.KweduFiles.Com

صل كل شكل بـالكلمة المنـاسبة

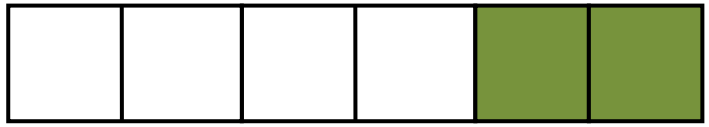

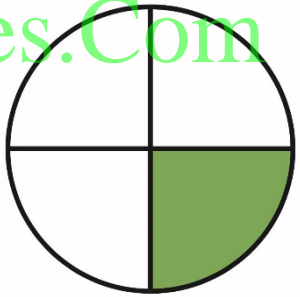

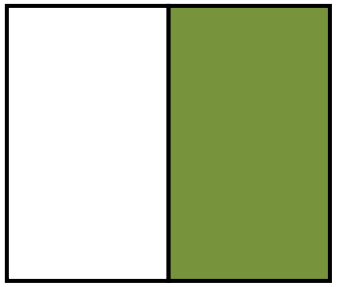

نصف

ثلث

ربع

WWW.KweduFiles.Com

لون ما يمثل النصف

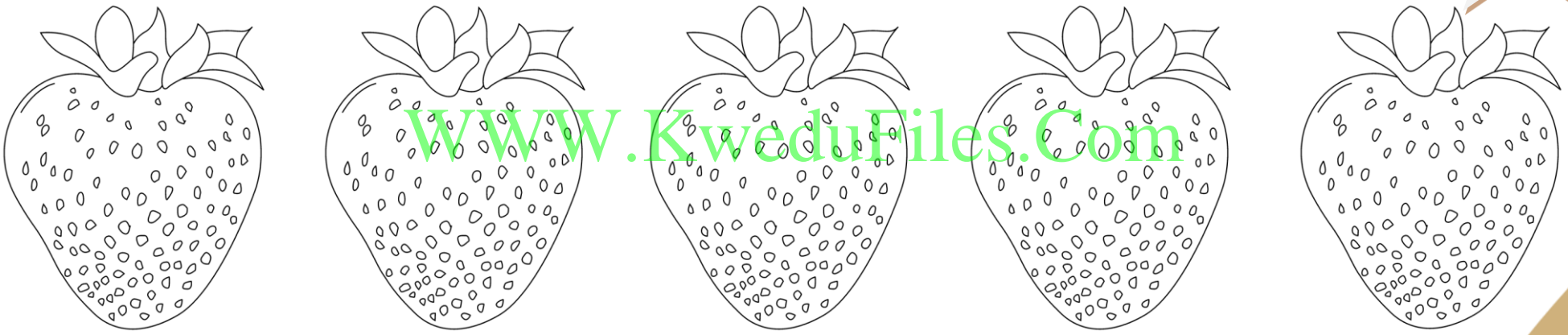

WWW.KweduFiles.Com